فصل ۱

حرکت بر خط راست

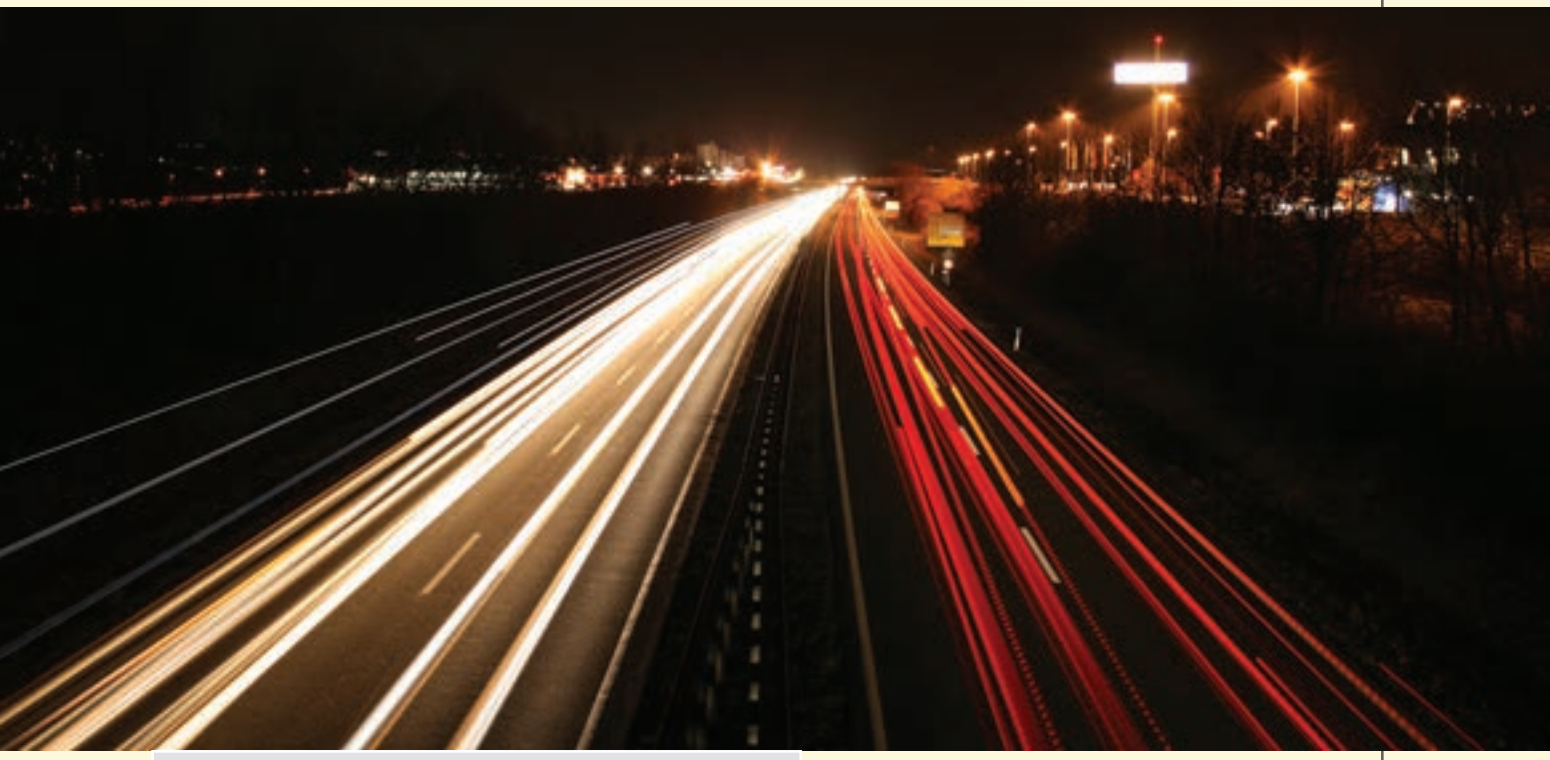

در چه صورت بردار شتاب دو خودرو که بر خط راست و در جهت مخالف یکدیگر حرکت می‌کنند می‌تواند یکسان باشد؟

بخش‌ها

۱ـ۱ شناخت حرکت
۱ـ۲ حرکت با سرعت ثابت
۱ـ۳ حرکت با شتاب ثابت
۱ـ۴ سقوط آزاد

بررسی حرکت اجسام، همواره مورد توجه بشر بوده است. در فیزیک نیز، شناخت و توصیف حرکت اجسام، یکی از مباحث مهمی است که در هر کتاب درسی به آن پرداخته می‌شود و زمینه‌ساز درک بهتر مباحث دیگر فیزیک است. آشنایی با حرکت اجسام، که به آن حرکت‌شناسی یا سینماتیک نیز گفته می‌شود، در بیشتر شاخه‌های مهندسی اهمیت زیادی دارد. برای مثال، مدت زمان رسیدن تندی خودرو از صفر به ۱۰۰km/h یکی از معیارهای مقایسهٔ خودروهای امروزی در صنعت خودروسازی است. همچنین مهندسانی که به طراحی و ساخت باند پرواز فرودگاه‌ها می‌پردازند توجه دارند که هواپیماهای مختلف برای آنکه به تندی لازم برای برخاستن برسند، چه مسافتی را باید روی باند پرواز طی کنند. زمین‌شناسان نیز برای تعیین محل‌هایی که امکان وقوع زمین‌لرزه در آنها بیشتر است باید حرکت صفحه‌های زمین را بررسی کنند و از مفاهیم مرتبط با بحث حرکت‌شناسی استفاده کنند. افزون بر اینها پژوهشگران پزشکی برای یافتن رگ مسدود باید به نحوهٔ حرکت خون در رگ‌ها توجه کنند.

در این فصل ابتدا نگاهی دقیق‌تر خواهیم انداخت به آنچه در علوم نهم در خصوص حرکت آموختید. پس از آن، به ساده‌ترین نوع حرکت، یعنی حرکت جسم بر خط راست، خواهیم پرداخت. در پایان فصل نیز، حرکت سقوط آزاد اجسام را به‌عنوان مثالی از حرکت با شتاب ثابت، بررسی می‌کنیم.

۱ــ۱ شناخت حرکت

در علوم سال نهم با مفاهیم اولیهٔ حرکت آشنا شدید. در این بخش ضمن مرور این مفاهیم و کمیت‌های مرتبط با آنها، زمینهٔ لازم را برای شناخت و توصیف دقیق‌تر حرکت فراهم می‌کنیم.

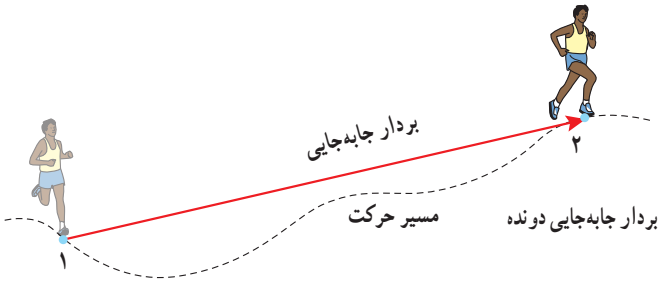

مسافت و جابه‌جایی : شکل ۱ــ۱ مسیر حرکت دونده‌ای را از مکان ۱ تا مکان ۲ نشان می‌دهد. طول این مسیر، مسافت پیموده شده یا به‌اختصار مسافت نامیده می‌شود. همچنین پاره‌خط جهت‌داری که مکان آغازین حرکت را به مکان پایانی حرکت وصل می‌کند بردار جابه‌جایی نامیده می‌شود.

شکل ۱ــ۱ مسیر حرکت و بردار جابه‌جایی دونده

پرسش ۱ــ۱

۱ــ شکل الف شخصی را در حال پیاده‌روی در راستای خط راست و بدون تغییر جهت، از مکان ۱ به مکان ۲ نشان می‌دهد. مسیر حرکت و بردار جابه‌جایی شخص را روی شکل مشخص و اندازهٔ بردار جابه‌جایی را با مسافت مقایسه کنید.

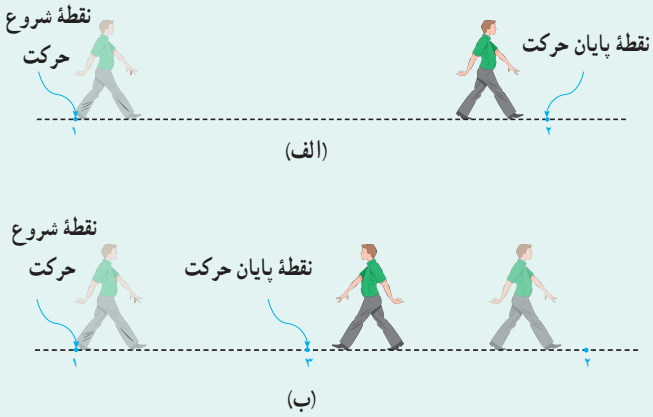

۲ــ شخص پس از رسیدن به مکان ۲، برمی‌گردد و روی همان مسیر به مکان ۳ می‌رود (شکل ب). مسیر حرکت و بردار جابه‌جایی شخص را روی شکل مشخص و اندازهٔ بردار جابه‌جایی را با مسافت پیموده شده مقایسه کنید.

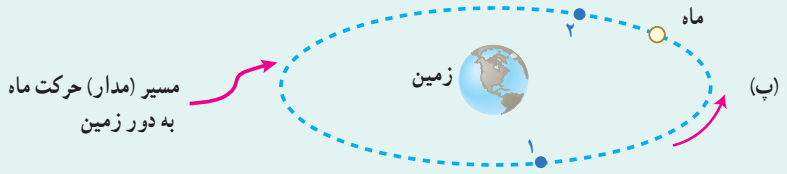

۳ــ شکل پ مسیر حرکت ماه به دور زمین را نشان می‌دهد. وقتی ماه در جهت نشان داده شده در شکل، از مکان ۱ به مکان ۲ می‌رود مسیر حرکت و بردار جابه‌جایی آن را روی شکل مشخص و اندازهٔ بردار جابه‌جایی آن را با مسافت پیموده شده مقایسه کنید.

فعالیت ۱ــ۱

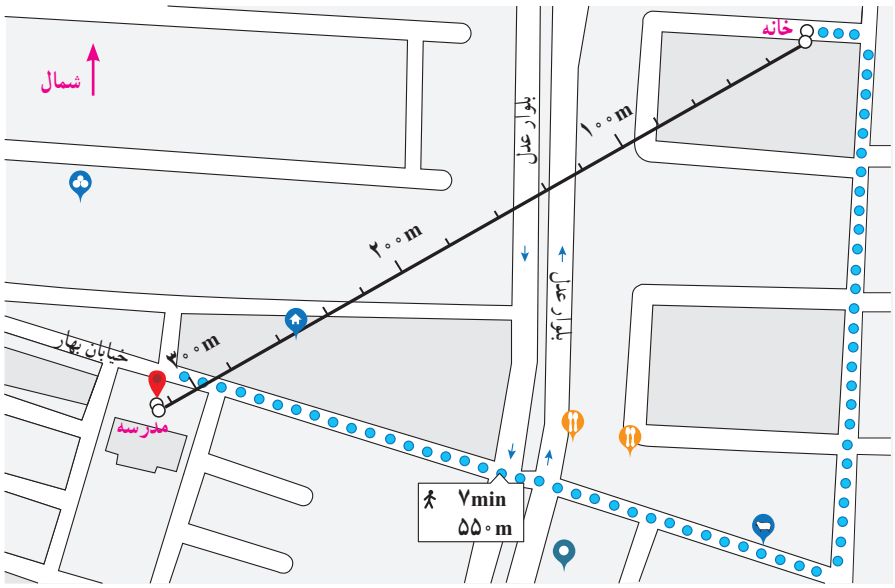

همانند شکل روبه‌رو و به کمک یک نرم‌افزار نقشه‌یاب (مانند google map)، مکان خانه و مدرسه‌تان را مشخص کنید. سپس مسافت و اندازهٔ بردار جابه‌جایی خانه تا مدرسه را تعیین کنید.

تندی متوسط و سرعت متوسط : اگر متحرکی مانند دوندهٔ شکل ۱ــ۱ در مدت زمان Δt از مکان ۱ به مکان ۲ برود و مسافت و بردار جابه‌جایی بین این دو مکان را به ترتیب با l و $\vec{d}$ نشان دهیم، همان‌طور که در علوم سال نهم دیدید، تندی متوسط و سرعت متوسط دونده به‌صورت زیر تعریف می‌شوند [۱] :

$$s_{av} = \frac{l}{\Delta t} \qquad \text{(تندی متوسط)} \qquad (۱ــ۱)$$

$$\vec{v}_{av} = \frac{\vec{d}}{\Delta t} \qquad \text{(سرعت متوسط)} \qquad (۱ــ۲)$$

همان‌طور که دیده می‌شود تندی متوسط، کمیتی نرده‌ای و سرعت متوسط، کمیتی برداری[۲] است و یکای SI آنها، متر بر ثانیه (m/s) است که می‌توان آنها را برحسب یکاهای دلخواه دیگری مانند کیلومتر بر ساعت (km/h) نیز بیان کرد.

۱ــ شاخص پایین av در نمادهای تندی متوسط و سرعت متوسط از واژهٔ انگلیسی average به معنای متوسط گرفته شده است.

۲ــ آموزش مسائلی که دانش‌آموزان را در محاسبهٔ $\vec{d}$ و $\vec{v}_{av}$ ، درگیر عملیات برداری دو یا سه بعدی، در صفحهٔ xy یا فضای xyz می‌کند خارج از برنامهٔ درسی این کتاب است و ارزشیابی از آن نباید انجام شود.

مثال ۱ــ۱

تندی متوسط و سرعت متوسط دانش‌آموز فعالیت ۱ــ۱ را پیدا کنید.

پاسخ : با توجه به داده‌های روی نقشه، اگر دانش‌آموز در مدت زمان $\Delta t = ۷/۰۰\,min = ۴۲۰\,s$ مسافت $l = ۵۵۰\,m$ را از خانه تا مدرسه پیموده باشد، با توجه به رابطهٔ ۱ــ۱ تندی متوسط وی برابر $s_{av} = ۵۵۰\,m / ۴۲۰\,s = ۱/۳۱\,m/s$ می‌شود و مفهوم فیزیکی آن این است که دانش‌آموز به‌طور متوسط در هر ثانیه ۱/۳۱m از طول مسیر را پیموده است. همچنین با توجه به نقشه، اندازهٔ بردار جابه‌جایی دانش‌آموز ۳۲۵ متر و جهت آن به طرف جنوب غربی است. در نتیجه با توجه به رابطهٔ ۱ــ۲ اندازهٔ سرعت متوسط وی برابر $v_{av} = ۳۲۵\,m / ۴۲۰\,s = ۰/۷۷۴\,m/s$ و جهت آن به طرف جنوب غربی است.

پرسش ۱ــ۲

در چه صورت اندازهٔ سرعت متوسط یک متحرک با تندی متوسط آن برابر است؟ برای پاسخ خود می‌توانید به شکل‌های پرسش ۱ــ۱ نیز توجه کنید.

اکنون سرعت متوسط را برای حالتی بررسی می‌کنیم که جسم بر خط راست حرکت می‌کند. به این منظور محوری مانند محور x را انتخاب و فرض می‌کنیم که جسم در راستای آن حرکت می‌کند. توجه کنید که در انتخاب محور (در اینجا محور x) مکان دلخواهی به عنوان مبدأ ($x=۰$) روی محور در نظر گرفته می‌شود. برداری که مبدأ محور را به مکان جسم در هر لحظه وصل می‌کند بردار مکان جسم در آن لحظه نامیده می‌شود.

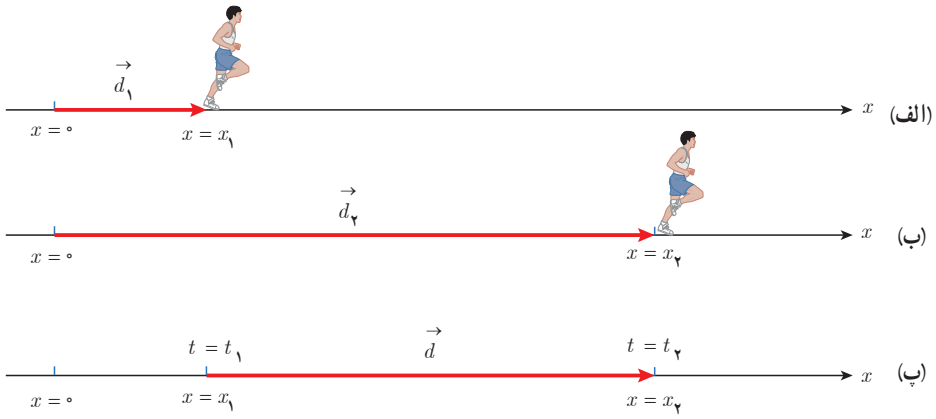

شکل ۱ــ۲ الف و ب، بردار مکان شخصی را که در جهت محور x می‌دود در دو لحظهٔ متفاوت $t_۱$ و $t_۲$ نشان می‌دهد. بردار مکان دونده را در این دو لحظه، می‌توان به‌صورت زیر نوشت :

$$\vec{d}_۱ = x_۱ \vec{i} \quad \text{و} \quad \vec{d}_۲ = x_۲ \vec{i}$$

در این صورت و با توجه به شکل ۱ــ۲ پ، بردار جابه‌جایی دونده برابر است با :

$$\vec{d} = \vec{d}_۲ - \vec{d}_۱ = x_۲ \vec{i} - x_۱ \vec{i} = (\Delta x)\vec{i}$$

به این ترتیب رابطهٔ ۱ــ۲ مربوط به سرعت متوسط دونده را می‌توان به‌صورت زیر بازنویسی کرد :

$$\vec{v}_{av} = \frac{\Delta x}{\Delta t}\vec{i} \qquad \text{(سرعت متوسط در راستای محور } x\text{)} \qquad (۱ــ۳)$$

شکل ۱ــ۲ (الف) و (ب) بردار مکان دونده در دو لحظهٔ متفاوت و (پ) بردار جابه‌جایی آن

مثال ۱ــ۲

کفش‌دوزکی که در جهت محور x در حرکت است، در لحظه‌های $t_1=0\,s$ و $t_2=74\,s$ به ترتیب از مکان‌های $x_1=-28\,cm$ و $x_2=54\,cm$ می‌گذرد.

الف) بردارهای مکان در لحظه‌های t_1 و t_2 و بردار جابه‌جایی کفش‌دوزک در این بازهٔ زمانی را رسم کنید.

ب) سرعت متوسط کفش‌دوزک را در این بازهٔ زمانی پیدا کنید.

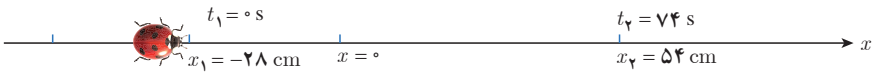

پاسخ: الف)

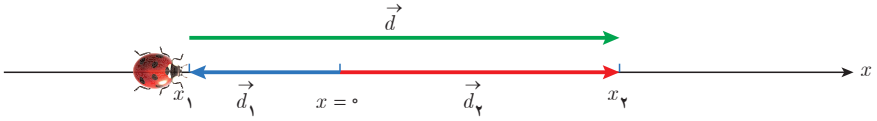

ب) چون کفش‌دوزک در راستای خط راست حرکت می‌کند، سرعت متوسط آن برابر است با:

$$\vec{v}_{av}=\frac{\Delta x}{\Delta t}\vec{i}=\frac{x_2-x_1}{t_2-t_1}\vec{i}=\frac{54cm-(-28cm)}{74s-0s}\vec{i}=(1/1\,cm/s)\,\vec{i}$$

تمرین ۱ــ۱

جدول زیر را کامل کنید. فرض کنید هر چهار متحرک در مدت زمان $4/0\,s$ فاصلهٔ بین مکان آغازین و مکان پایانی را طی می‌کنند.

	مکان آغازین	مکان پایانی	بردار جابه‌جایی	سرعت متوسط	جهت حرکت
متحرک A	$(-2/0\,m)\,\vec{i}$	$(6/4\,m)\,\vec{i}$			
متحرک B		$(-2/5\,m)\,\vec{i}$	$(-5/6\,m)\,\vec{i}$		
متحرک C	$(2/0\,m)\,\vec{i}$	$(8/6\,m)\,\vec{i}$			
متحرک D	$(-1/4\,m)\,\vec{i}$			$(2/4\,m/s)\,\vec{i}$	

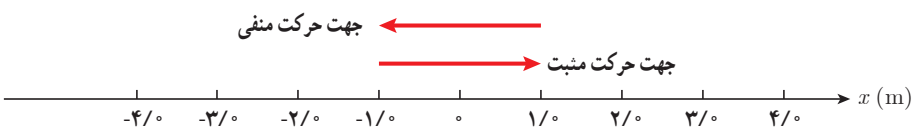

از آنجا که در ادامهٔ این فصل، تنها حرکت اجسام بر خط راست بررسی می‌شود، جابه‌جایی متحرک را به‌جای بردار $\vec{d}$ به‌صورت Δx و سرعت متوسط را به‌جای بردار $\vec{v}_{av}$ به‌صورت رابطهٔ زیر در حل مسئله‌ها به کار می‌بریم. در این صورت علامت جبری Δx و v_{av} جهت جابه‌جایی را نشان می‌دهند. اگر متحرک در جهت محور x حرکت کند جابه‌جایی و سرعت متوسط آن مثبت و اگر متحرک در خلاف جهت محور x حرکت کند، جابه‌جایی و سرعت متوسط آن منفی خواهد بود (شکل ۱ــ۳).

$$v_{av}=\frac{\Delta x}{\Delta t}$$ (رابطهٔ سرعت متوسط برای حرکت در راستای محور x) (۱ــ۴)

شکل ۱ــ۳ مکانی که روی یک محور تعیین می‌شود برحسب یکای طول (در اینجا متر) نشانه‌گذاری می‌شود و در دو جهت تا بی‌نهایت ادامه دارد. نام محور، در اینجا x، در قسمت مثبت نوشته می‌شود.

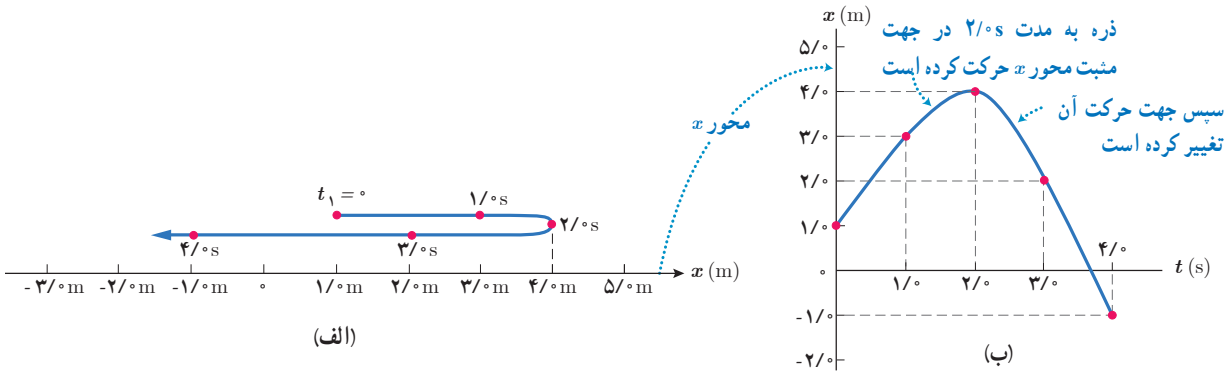

برای توصیف حرکت یک جسم می‌توان از نمودار مکان ــ زمان، که مکان جسم را در هر لحظه نشان می‌دهد، استفاده کرد. برای رسم این نمودار، زمان را روی محور افقی و مکان را روی محور قائم در نظر می‌گیریم. برای مثال، به حرکت ذره‌ای که در شکل ۱ــ۴ الف نشان داده شده است، توجه کنید. این ذره در لحظهٔ $t_1=0s$ در مکان $x_1=10m$، در لحظهٔ $t_2=10s$ در مکان $x_2=30m$ قرار دارد و به همین ترتیب در لحظه‌های دیگر در مکان‌های دیگر. اگر بخواهیم نمودار مکان ــ زمان حرکت این ذره را رسم کنیم، ابتدا هر یک از محورهای مکان و زمان را با مقیاسی مناسب مدرّج می‌کنیم. سپس نقاطی از نمودار را که مربوط به هر یک از زمان‌ها و مکان‌های داده شده است، در صفحهٔ xــt مشخص می‌کنیم و با وصل کردن این نقاط به هم، به وسیلهٔ یک منحنی (خم) هموار، نمودار مکان ــ زمان را همانند شکل ۱ــ۴ــ ب رسم می‌کنیم.

شکل ۱ــ۴ الف) مسیر حرکت ذره در امتداد محور x. ب) نمودار مکان ــ زمان متحرک

مثال ۱ــ۳

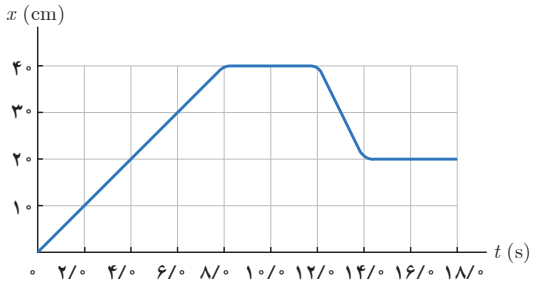

شکل روبه‌رو نمودار مکان ــ زمان مورچه‌ای را نشان می‌دهد که در راستای محور x در حرکت است.

الف) در کدام بازهٔ زمانی مورچه در جهت محور x حرکت می‌کند؟

ب) در کدام بازهٔ زمانی مورچه در خلاف جهت محور x حرکت می‌کند؟

پ) در کدام بازه‌های زمانی مورچه ایستاده است؟

ت) در کدام لحظه‌هایی فاصلهٔ مورچه از مبدأ ۳۰cm است؟

ث) در کدام بازهٔ زمانی فاصلهٔ مورچه از مبدأ محور بیشترین مقدار است؟

ج) جابه‌جایی و سرعت متوسط مورچه را در بازهٔ زمانی ۴/۰s تا ۸/۰s پیدا کنید.

پاسخ : الف) در بازهٔ زمانی $t=0/0s$ تا $t=8/0s$، زیرا در این بازه، x همواره در حال افزایش است.

ب) در بازهٔ زمانی $t=12/0s$ تا $t=14/0s$، زیرا در این بازه، x همواره در حال کاهش است.

پ) در بازه‌های زمانی $t=8/0s$ تا $t=12/0s$ و $t=14/0s$ تا $t=18/0s$

ت) در لحظه‌های $t=6/0s$ و $t=13/0s$

ث) در بازهٔ زمانی $t=8/0s$ تا $t=12/0s$

ج)

$$\Delta x = x_2 - x_1 = 40cm - 20cm = 20cm$$

$$v_{av} = \frac{\Delta x}{\Delta t} = \frac{20cm}{8/0s - 4/0s} = 5/0cm/s$$

علامت مثبت نشان می‌دهد که مورچه در جهت مثبت محور x جابه‌جا شده است.

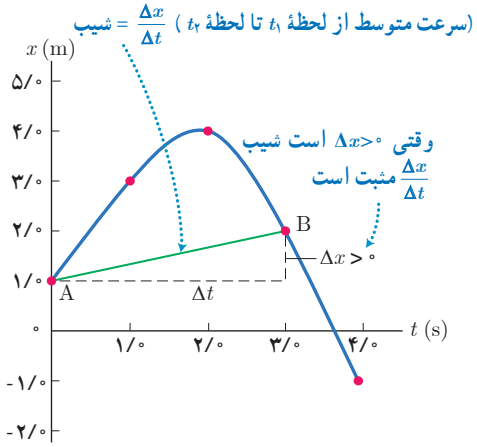

تعیین سرعت متوسط به کمک نمودار مکان ــ زمان : دوباره به نمودار شکل ۱ــ۴ که پاره‌خط بین دو نقطهٔ دلخواه آن مطابق شکل ۱ــ۵ رسم شده است توجه کنید. همان‌طور که از درس ریاضی می‌دانید نسبت $\frac{\Delta x}{\Delta t}$ برابر شیب پاره‌خطی است که دو نقطهٔ A و B را به هم وصل می‌کند. از سوی دیگر با توجه به رابطهٔ ۱ــ۴ می‌دانیم که این نسبت برابر سرعت متوسط متحرک در بازهٔ زمانی t_1 تا t_2 است. به این ترتیب می‌توان نتیجه گرفت که سرعت متوسط متحرک بین دو لحظه از زمان برابر شیب پاره‌خطی است که نقاط نظیر آن دو لحظه در نمودار مکان ــ زمان را به یکدیگر وصل می‌کند.

شکل ۱ــ۵ سرعت متوسط بین دو لحظهٔ $t_1=0$ و $t_2=3s$

مثال ۱ــ۴

با توجه به نمودار مکان ــ زمان شکل ۱ــ۴، سرعت متوسط ذره را در بازهٔ زمانی $t_1=2/0s$ تا $t_2=3/0s$ به‌دست آورید.

پاسخ : از رابطهٔ ۱ــ۴ داریم :

$$v_{av}=\frac{\Delta x}{\Delta t}=\frac{2/0m-4/0m}{3/0s-2/0s}=-2/0m/s$$

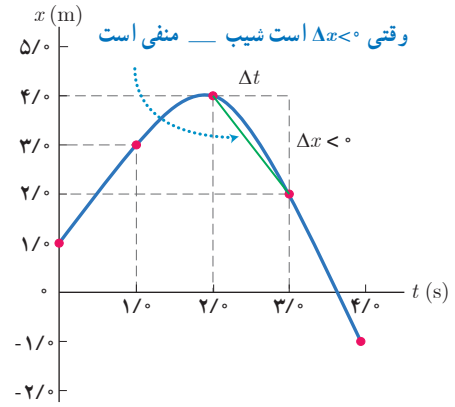

علامت منفی v_{av} نشان می‌دهد که شیب خط واصل بین این دو نقطه از نمودار مکان ــ زمان، منفی است. توجه کنید که بدون محاسبهٔ v_{av} نیز، با توجه به فهم هندسی‌ای که از منفی بودن شیب خط واصل دو نقطهٔ نمودار داریم، می‌توانستیم به منفی بودن v_{av} پی ببریم.

مثال ۱ــ۵

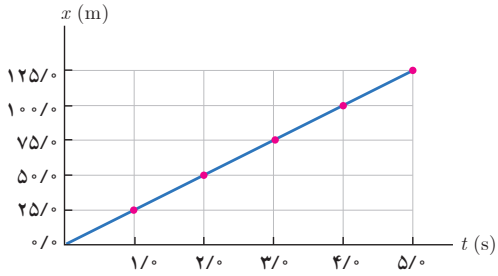

نمودار مکان ــ زمان موتورسواری که بر خط راست حرکت می‌کند مطابق شکل روبه‌رو است. سرعت متوسط موتورسوار را در هر یک از بازه‌های زمانی ۰/۰s تا ۱/۰s، ۲/۰s تا ۴/۰s، ۱/۰s تا ۵/۰s محاسبه کنید. نتایج به‌دست آمده را با هم مقایسه و تفسیر کنید.

پاسخ : با توجه به داده‌های روی نمودار و بنا به رابطهٔ ۱ــ۴، سرعت متوسط موتورسوار، برای هر یک از بازه‌های زمانی خواسته شده، برابر است با :

بازهٔ زمانی ۰/۰s تا ۱/۰s

$$v_{av}=\frac{\Delta x}{\Delta t}=\frac{25/0m-0/0m}{1/0s-0/0s}=25m/s$$

بازهٔ زمانی ۲/۰s تا ۴/۰s

$$v_{av}=\frac{\Delta x}{\Delta t}=\frac{100/0m-50/0m}{4/0s-2/0s}=25m/s$$

بازهٔ زمانی ۱/۰s تا ۵/۰s

$$v_{av}=\frac{\Delta x}{\Delta t}=\frac{125/0m-25/0m}{5/0s-1/0s}=25m/s$$

اگر در هر بازهٔ زمانی دلخواه دیگری نیز سرعت متوسط موتورسوار را حساب کنید، خواهید دید که همین مقدار برای آن به‌دست می‌آید. از آنجا که شیب نمودار مکان ــ زمان برای هر بازهٔ زمانی دلخواه برابر سرعت متوسط متحرک است، با توجه به ثابت بودن شیب نمودار مکان ــ زمان موتورسوار در طول حرکت، چنین انتظاری می‌رفت.

مثال ۱ــ۶

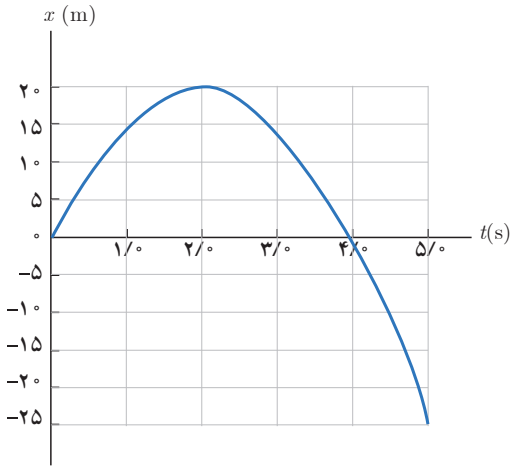

شکل روبه‌رو، نمودار مکان ــ زمان خودرویی را نشان می‌دهد که روی خط راست حرکت می‌کند.

الف) با استفاده از داده‌های روی شکل، سرعت متوسط خودرو را در هر یک از بازه‌های زمانی ۰/۰s تا ۲/۰s، ۰/۰s تا ۴/۰s، ۲/۰s تا ۴/۰s، ۲/۰s تا ۵/۰s، ۴/۰s تا ۵/۰s حساب کنید.

ب) در کدام یک از این بازه‌های زمانی، سرعت متوسط در جهت محور x و در کدام یک در خلاف جهت محور x است؟

پاسخ : الف) با توجه به داده‌های روی نمودار و بنا به رابطهٔ ۱ــ۳، سرعت متوسط خودرو برای هر یک از بازه‌های زمانی خواسته شده، برابر است با :

بازهٔ زمانی ۰/۰ s تا ۲/۰s

$$v_{av} = \frac{\Delta x}{\Delta t} = \frac{۲۰\,m - ۰\,m}{۲/۰\,s - ۰/۰\,s} = ۱۰\,m/s$$

بازهٔ زمانی ۰/۰ s تا ۴/۰s

$$v_{av} = \frac{\Delta x}{\Delta t} = \frac{۰\,m - ۰\,m}{۴/۰\,s - ۰/۰\,s} = ۰\,m/s$$

بازهٔ زمانی ۲/۰ s تا ۴/۰s

$$v_{av} = \frac{\Delta x}{\Delta t} = \frac{۰\,m - ۲۰\,m}{۴/۰\,s - ۲/۰\,s} = -۱۰\,m/s$$

بازهٔ زمانی ۲/۰ s تا ۵/۰s

$$v_{av} = \frac{\Delta x}{\Delta t} = \frac{-۲۵\,m - ۲۰\,m}{۵/۰\,s - ۲/۰\,s} = -۱۵\,m/s$$

بازهٔ زمانی ۴/۰ s تا ۵/۰s

$$v_{av} = \frac{\Delta x}{\Delta t} = \frac{-۲۵\,m - ۰\,m}{۵/۰\,s - ۴/۰\,s} = -۲۵\,m/s$$

ب) در بازه‌های زمانی‌ای که سرعت متوسط خودرو مثبت است، سرعت متوسط خودرو در جهت محور x و در بازه‌های زمانی‌ای که سرعت متوسط منفی است، سرعت متوسط خودرو در خلاف جهت محور x است.

پرسش ۱ــ۳

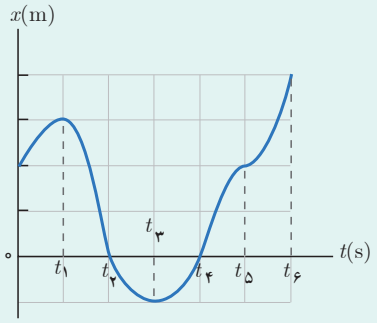

با توجه به نمودار مکان ــ زمان شکل روبه‌رو به پرسش‌های زیر پاسخ دهید :

الف) متحرک چند بار از مبدأ مکان عبور می‌کند؟

ب) در کدام بازه‌های زمانی متحرک در حال دور شدن از مبدأ است؟

پ) در کدام بازه‌های زمانی متحرک در حال نزدیک شدن به مبدأ است؟

ت) جهت حرکت چند بار تغییر کرده است؟ در چه لحظه‌هایی؟

ث) جابه‌جایی کل در جهت محور x است یا خلاف آن؟

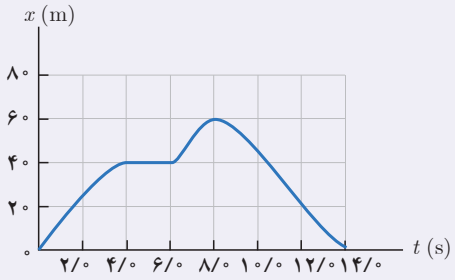

تمرین ۱ــ۲

شکل روبه‌رو نمودار مکان ــ زمان دوچرخه‌سواری را نشان می‌دهد که روی مسیری مستقیم در حال حرکت است.

الف) در کدام لحظه‌ای دوچرخه‌سوار بیشترین فاصله از مبدأ را دارد؟

ب) در کدام بازه‌های زمانی دوچرخه‌سوار در جهت محور x حرکت می‌کند؟

پ) در کدام بازهٔ زمانی دوچرخه‌سوار در خلاف جهت محور x حرکت می‌کند؟

ت) در کدام بازهٔ زمانی، دوچرخه‌سوار ساکن است؟

ث) تندی متوسط و سرعت متوسط دوچرخه‌سوار را در هر یک از بازه‌های زمانی ۰/۰s تا ۲/۰s، ۴/۰s تا ۶/۰s، ۲/۰s تا ۵/۰s، ۸/۰s تا ۱۴/۰s، ۰/۰s تا ۱۴/۰s حساب کنید.

تندی لحظه‌ای و سرعت لحظه‌ای : تندی متحرک در هر لحظه از زمان را تندی لحظه‌ای می‌نامند. اگر هنگام گزارش تندی لحظه‌ای، به جهت حرکت متحرک نیز اشاره شود، در واقع سرعت لحظه‌ای ($\vec{v}$) آن را، که کمیتی برداری است بیان کرده‌ایم. برای مثال وقتی درون خودرویی به طرف شمال در حال حرکت باشید و در نقطه‌ای از مسیر، عقربهٔ تندی‌سنج خودروی شما روی ۱۰۰km/h باشد (شکل ۱ــ۶)، تندی لحظه‌ای خودرو برابر ۱۰۰km/h و سرعت لحظه‌ای آن ۱۰۰km/h به‌طرف شمال است. برای سادگی، بیشتر وقت‌ها سرعت لحظه‌ای و تندی لحظه‌ای را به‌ترتیب به‌صورت سرعت و تندی بیان می‌کنند. از آنجا که در ادامهٔ این فصل تنها حرکت اجسام بر خط راست بررسی می‌شود، سرعت لحظه‌ای متحرک را در حل مسئله‌ها به‌جای بردار $\vec{v}$ به‌صورت v به کار می‌بریم. هر گاه متحرک در جهت مثبت محور x حرکت کند v مثبت است و هر گاه در جهت منفی محور حرکت کند v منفی است.

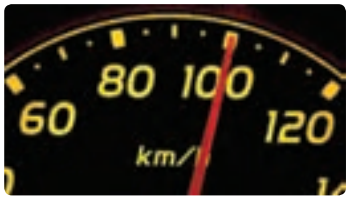

شکل ۱ــ۶ عقربهٔ تندی‌سنج، تندی لحظه‌ای خودرو را نشان می‌دهد و هیچ گونه اطلاعی در خصوص جهت حرکت خودرو به ما گزارش نمی‌کند.

توجه : واژهٔ لحظه در فیزیک با کاربرد محاوره‌ای آن در زندگی روزمره متفاوت است. همهٔ ما ممکن است عبارت «لطفاً کمی صبر کن. تنها یک لحظه طول می‌کشد» را در موارد زیادی به کار ببریم که منظور یک بازهٔ زمانی کوتاه، مثلاً چند ثانیه یا چند دقیقه است. ولی در فیزیک یک لحظه به هیچ وجه طول نمی‌کشد؛ لحظه به یک تک‌مقدار از زمان اشاره دارد.

پرسش ۱ــ۴

از روی نمودار مکان ــ زمان توضیح دهید در چه صورت سرعت لحظه‌ای متحرک همواره با سرعت متوسط آن برابر است.

تعیین سرعت لحظه‌ای به کمک نمودار مکان ــ زمان : پیش از این دیدیم که سرعت متوسط متحرک بین هر دو لحظهٔ دلخواه، برابر شیب خطی است که نمودار مکان ــ زمان را در آن دو لحظه قطع می‌کند. همان‌طور که در شکل ۱ــ۷ دیده می‌شود اگر Δt به‌تدریج کوچک و کوچک‌تر شود، نقطهٔ B به نقطهٔ A نزدیک و نزدیک‌تر می‌شود؛ به‌طوری که اگر Δt به سمت صفر میل کند ($\Delta t \to 0$) نقطهٔ B به نقطهٔ A بسیار نزدیک می‌شود و سرانجام خط واصل بین این دو نقطه به خط مماس بر نمودار در نقطهٔ A میل می‌کند. در این حالت، شیب خط مماس برابر سرعت متحرک در لحظهٔ t_1 است. به این ترتیب می‌توان نتیجه گرفت که : سرعت در هر لحظهٔ دلخواه t، برابر شیب خط مماس بر نمودار مکان ــ زمان در آن لحظه است.

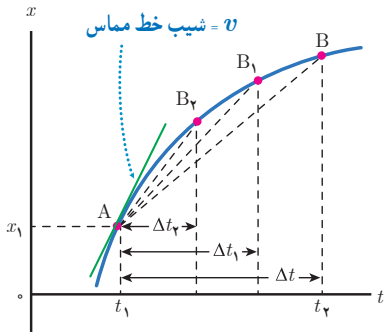

شکل ۱ــ۷ با کوچک شدن تدریجی Δt، نقطهٔ B به نقطهٔ A نزدیک می‌شود. در این صورت خط واصل بین این دو نقطه، در حالتی که بازهٔ زمانی Δt خیلی خیلی کوچک شود، به خط مماس بر منحنی در نقطهٔ A میل می‌کند. به این ترتیب شیب این خط، برابر با سرعت متحرک در لحظهٔ t_1 است.

مثال ۱ــ۷

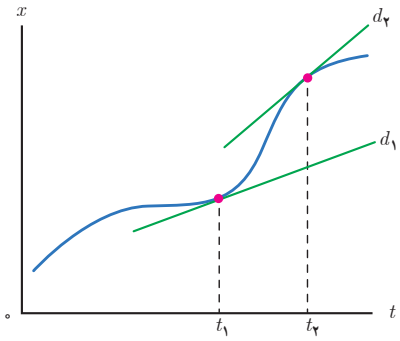

شکل روبه‌رو نمودار مکان ــ زمان متحرکی را نشان می‌دهد که در امتداد محور x در حرکت است. $d_۱$ و $d_۲$ خط‌های مماس بر منحنی را در دو لحظهٔ متفاوت نشان می‌دهند. در کدام لحظه سرعت متحرک بیشتر است؟

پاسخ : با توجه به شکل، شیب خط $d_۲$ بیشتر از شیب خط $d_۱$ است. بنابراین سرعت متحرک در لحظهٔ $t_۲$ بیشتر از سرعت آن در لحظهٔ $t_۱$ است ($v_۲>v_۱$). توجه کنید که شیب هر دو خط مثبت است و بنابراین سرعت نیز در هر دو لحظه مثبت، یعنی در جهت محور x است.

پرسش ۱ــ۵

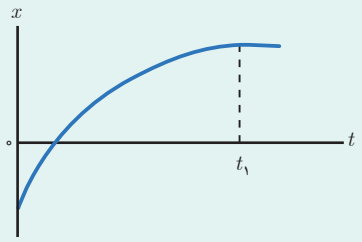

شکل روبه‌رو نمودار مکان ــ زمان متحرکی را نشان می‌دهد که در امتداد محور x در حرکت است.

الف) از لحظهٔ صفر تا لحظهٔ $t_۱$ سرعت متحرک رو به افزایش است یا کاهش؟

ب) اگر در لحظهٔ $t_۱$ خط مماس بر منحنی موازی محور زمان باشد، سرعت متحرک در این لحظه چقدر است؟

تمرین ۱ــ۳

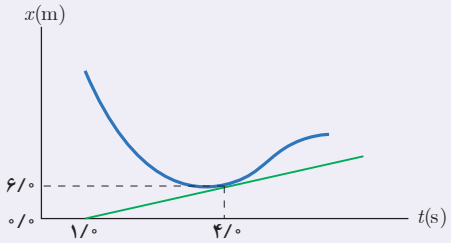

شکل روبه‌رو نمودار مکان ــ زمان متحرکی را نشان می‌دهد. خط مماس بر منحنی در لحظهٔ $t = ۴/۰\,\mathrm{s}$، رسم شده است. سرعت متحرک را در این لحظه پیدا کنید.

شتاب متوسط و شتاب لحظه‌ای : در علوم سال نهم دیدید که هرگاه سرعت جسمی تغییر کند حرکت آن شتاب‌دار است. با توجه به اینکه بردار سرعت در هر نقطه از مسیر، بر مسیر حرکت مماس است[1] تغییر سرعت جسم در نقاط مختلف مسیر حرکت می‌تواند به دلیل تغییر در اندازهٔ بردار سرعت (تندی) جسم باشد (شکل ۱ــ۸ الف)، یا می‌تواند به‌دلیل تغییر در جهت بردار سرعت آن باشد (شکل ۱ــ۸ ب)، یا همچنین می‌تواند به‌دلیل تغییر در اندازه و جهت بردار سرعت متحرک باشد (شکل ۱ــ۸ پ).

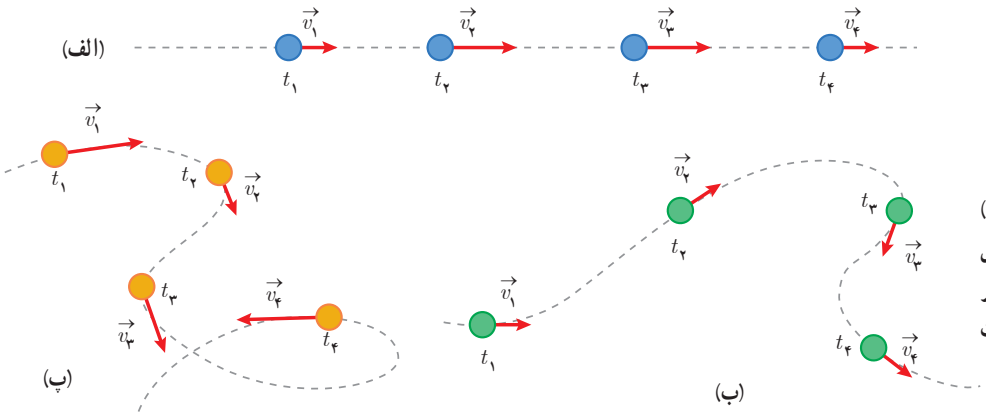

شکل ۱ــ۸ وقتی سرعت جسمی (الف) به‌دلیل تغییر اندازهٔ آن، (ب) به‌دلیل تغییر جهت آن و (پ) به‌دلیل تغییر اندازه و جهت آن تغییر کند، حرکت جسم شتاب‌دار است.

۱ــ توجه کنید که مماس بودن بردار سرعت بر مسیر حرکت متفاوت با برابری سرعت با شیب خط مماس بر نمودار مکان ــ زمان است که پیش از این دیدیم.

شتاب متوسط متحرک در هر بازهٔ زمانی دلخواه t_1 تا t_2 به‌صورت رابطهٔ ۱ــ۵ تعریف می‌شود که در آن $\vec{v}_1$ سرعت متحرک در لحظهٔ t_1 و $\vec{v}_2$ سرعت متحرک در لحظهٔ t_2 است. همان‌طور که دیده می‌شود شتاب متوسط ($\vec{a}_{av}$)، کمیتی برداری و هم‌جهت با بردار تغییر سرعت ($\Delta\vec{v}$) است[1]. یکای SI شتاب متوسط، متر بر مربع ثانیه (m/s^2) است.

$$\vec{a}_{av} = \frac{\vec{v}_2 - \vec{v}_1}{t_2 - t_1} = \frac{\Delta\vec{v}}{\Delta t} \quad \text{(شتاب متوسط)} \qquad (۱ــ۵)$$

مثال ۱ــ۸

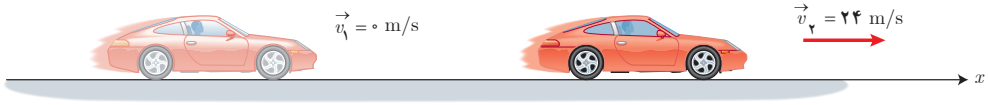

خودرویی از حال سکون در امتداد محور x شروع به حرکت می‌کند. پس از ۱۲s، سرعت خودرو به ۲۴m/s در جهت محور x می‌رسد. شتاب متوسط خودرو را در این بازهٔ زمانی به‌دست آورید.

پاسخ: از رابطهٔ ۱ــ۵، داریم:

$$\vec{a}_{av} = \frac{\vec{v}_2 - \vec{v}_1}{t_2 - t_1} = \frac{(24\ m/s)\ \vec{i} - 0\ m/s}{12\ s - 0\ s} = (2\ m/s^2)\ \vec{i}$$

همان‌طور که دیده می‌شود، اندازهٔ شتاب متوسط خودرو $2/0\ m/s^2$ و شتاب در جهت محور x است.

اگر متحرک در یک راستا حرکت کند رابطهٔ ۱ــ۵ را می‌توان به‌صورت زیر به‌کار برد ولی با توجه به ماهیت برداری v_1 و v_2 باید به علامت‌های جبری آنها که نشان‌دهندهٔ جهت آنهاست توجه کنیم.

$$a_{av} = \frac{v_2 - v_1}{t_2 - t_1} = \frac{\Delta v}{\Delta t} \quad \text{(شتاب متوسط در حرکت بر خط راست)} \qquad (۱ــ۶)$$

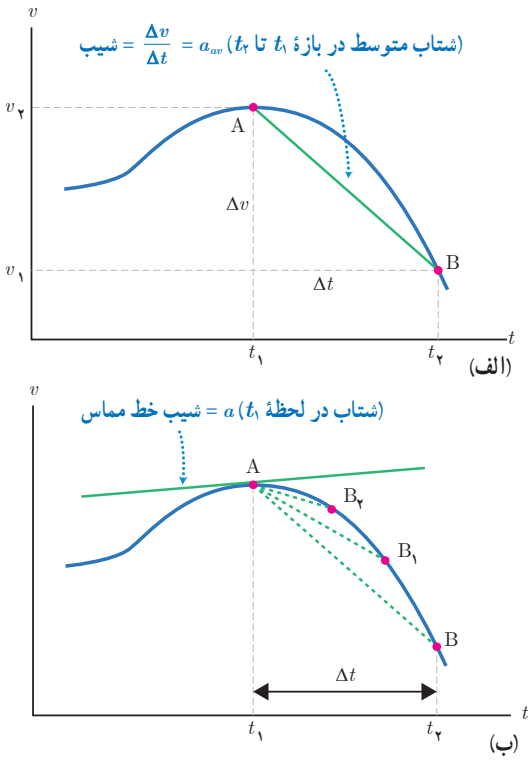

تعیین شتاب متوسط و لحظه‌ای به کمک نمودار سرعت ــ زمان: در شکل ۱ــ۹ الف، نمودار سرعت ــ زمان متحرکی نشان داده شده است که روی خط راست حرکت می‌کند. با توجه به تعریف شتاب متوسط، معلوم می‌شود، که شتاب متوسط بین دو لحظه برابر شیب خطی است که نمودار سرعت ــ زمان را در آن دو لحظه قطع می‌کند. همان‌طور که در شکل ۱ــ۹ ب دیده می‌شود، اگر Δt به سمت صفر میل کند ($\Delta t \to 0$) خط واصل بین نقطه‌های A و B، به خط مماس بر نمودار در نقطهٔ A میل می‌کند. در این حالت، شیب خط مماس برابر شتاب متحرک در لحظهٔ t_1 است. به این ترتیب می‌توان نتیجه گرفت که: شتاب در هر لحظهٔ دلخواه t، برابر شیب خط مماس بر نمودار سرعت ــ زمان در آن لحظه است. در کتاب‌های فیزیک برای سادگی، شتاب *لحظه‌ای* را شتاب می‌نامند و آن را با نماد a نشان می‌دهند.

شکل ۱ــ۹ (الف) شتاب متوسط بین دو لحظهٔ t_1 و t_2
(ب) شتاب متحرک در لحظهٔ t_1

۱ــ آموزش مسائلی که دانش‌آموزان را در محاسبهٔ $\vec{a}_{av} = \Delta\vec{v}/\Delta t$، درگیر عملیات برداری دو یا سه بعدی، در صفحهٔ xy یا فضای xyz می‌کند خارج از برنامهٔ درسی این کتاب است و ارزشیابی از آن نباید انجام شود.

مثال ۱ــ۹

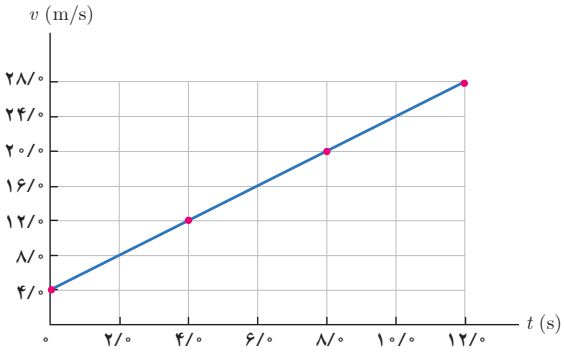

نمودار سرعت ــ زمان موتورسواری که در امتداد محور x حرکت می‌کند در بازهٔ زمانی ۰/۰s تا ۱۲/۰s، مطابق شکل روبه‌رو است. شتاب متوسط موتورسوار و جهت آن را در هر یک از بازه‌های زمانی ۰/۰s تا ۲/۰s، ۴/۰s تا ۸/۰s، ۱۰/۰s تا ۱۲/۰s بیابید.

پاسخ : با توجه به داده‌های روی نمودار و بنا به رابطهٔ ۱ــ۶، شتاب متوسط موتورسوار، برای هر یک از بازه‌های زمانی خواسته شده، برابر است با :

بازهٔ زمانی ۰/۰ s تا ۲/۰s

$$a_{av} = \frac{v_۲ - v_۱}{t_۲ - t_۱} = \frac{۸/۰\,m/s - ۴/۰\,m/s}{۲/۰\,s - ۰/۰\,s} = ۲/۰\,m/s^۲$$

بازهٔ زمانی ۴/۰ s تا ۸/۰s

$$a_{av} = \frac{v_۲ - v_۱}{t_۲ - t_۱} = \frac{۲۰/۰\,m/s - ۱۲/۰\,m/s}{۸/۰\,s - ۴/۰\,s} = ۲/۰\,m/s^۲$$

بازهٔ زمانی ۱۰/۰ s تا ۱۲/۰s

$$a_{av} = \frac{v_۲ - v_۱}{t_۲ - t_۱} = \frac{۲۸/۰\,m/s - ۲۴/۰\,m/s}{۱۲/۰\,s - ۱۰/۰\,s} = ۲/۰\,m/s^۲$$

با توجه به علامت مثبت a_{av} در هر سه بازهٔ زمانی، شتاب متوسط در جهت مثبت محور x است. اگر در هر بازهٔ زمانی دلخواه دیگری نیز شتاب متوسط موتورسوار را حساب کنید با توجه به ثابت بودن شیب نمودار سرعت ــ زمان، اندازه و جهت یکسانی برای شتاب به‌دست می‌آید.

پرسش ۱ــ۶

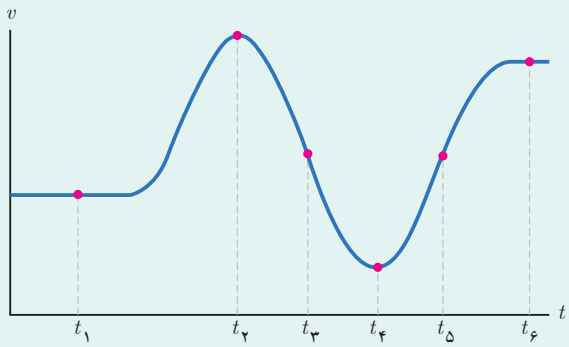

شکل روبه‌رو نمودار سرعت ــ زمان دوچرخه‌سواری را نشان می‌دهد که در امتداد محور x در حرکت است. جهت شتاب دوچرخه‌سوار را در هر یک از لحظه‌های $t_۱$، $t_۲$، ... و $t_۶$ تعیین کنید.

تمرین ۱ــ۴

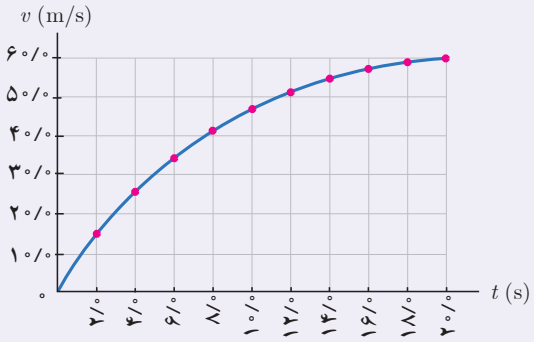

نمودار سرعت ــ زمان خودرویی که در راستای محور x حرکت می‌کند در بازهٔ زمانی ۰/۰s تا ۲۰/۰s مطابق شکل روبه‌رو است.

الف) شتاب متوسط خودرو در این بازهٔ زمانی چقدر است؟

ب) شتاب خودرو را در لحظهٔ $t = ۸/۰s$ به‌دست آورید.

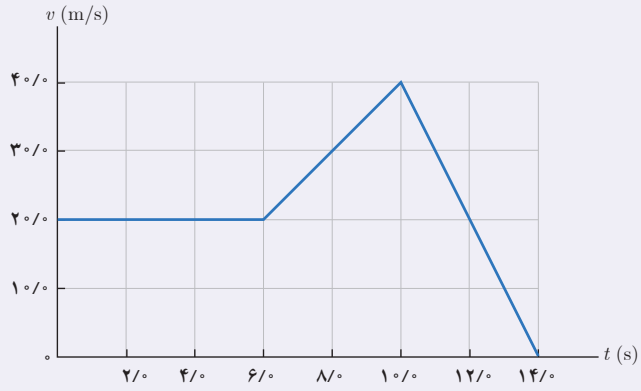

تمرین ۱ــ۵

نمودار سرعت ــ زمان خودرویی که در راستای محور x حرکت می‌کند در بازهٔ زمانی صفر تا ۱۴/۰s مطابق شکل روبه‌رو است.

الف) شتاب متوسط خودرو در این بازهٔ زمانی چقدر است؟

ب) شتاب خودرو را در هر یک از لحظه‌های $t = ۲/۰s$، $t = ۸/۰s$ و $t = ۱۱/۰s$ به‌دست آورید.

۱ــ۲ حرکت با سرعت ثابت

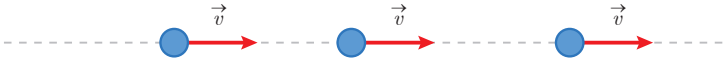

ساده‌ترین نوع حرکت، حرکت با سرعت ثابت است. در این نوع حرکت، اندازه و جهت سرعت متحرک در طول مسیر ثابت است (شکل ۱ــ۱۰). پیش از این و در مثال ۱ــ۵، با نمونه‌ای از حرکت با سرعت ثابت آشنا شدیم. در این مثال شیب نمودار مکان ــ زمان متحرک در طول حرکت ثابت و در نتیجه سرعت متوسط متحرک در هر بازهٔ زمانی دلخواه، برابر سرعت لحظه‌ای آن است. در این صورت می‌توان نوشت:

$$v = v_{av} = \frac{\Delta x}{\Delta t} \Rightarrow \Delta x = v\Delta t$$

شکل ۱ــ۱۰ در حرکت با سرعت ثابت، هم جهت سرعت و هم اندازهٔ آن (تندی) ثابت است.

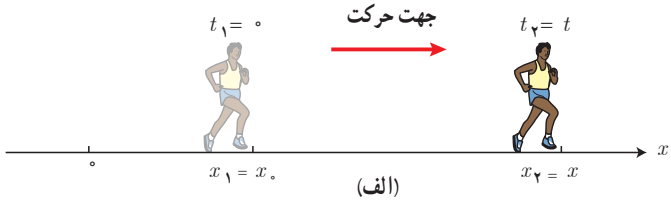

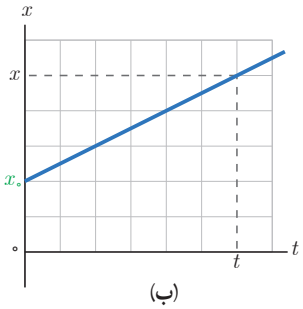

اگر مطابق شکل ۱ــ۱۱ متحرک در لحظهٔ $t_1 = ۰$ در مکان $x_1 = x_۰$ و در لحظهٔ $t_۲ = t$ در مکان $x_۲ = x$ باشد، رابطهٔ اخیر را می‌توان به‌صورت زیر بازنویسی کرد:

$$x - x_۰ = v(t - ۰)$$

یا:

$$x = vt + x_۰ \qquad \text{(معادلهٔ مکان ــ زمان در حرکت با سرعت ثابت)} \qquad (۱ــ۷)$$

در معادلهٔ ۱ــ۷ معمولاً $x_۰$ را که مکان متحرک در لحظهٔ $t = ۰$ است مکان اولیهٔ متحرک می‌نامند. توجه کنید که مکان‌های $x_۰$ و x می‌توانند مثبت، منفی یا صفر باشند. سرعت متحرک هم به‌دلیل ماهیت برداری آن، در صورتی که حرکت در جهت محور x باشد مثبت و در غیر این صورت منفی است.

شکل ۱ــ۱۱ الف) مکان یک دونده در دو لحظهٔ متفاوت. ب) نمودار مکان ـ زمان دونده‌ای که در جهت محور x با سرعت ثابت می‌دود.

مثال ۱

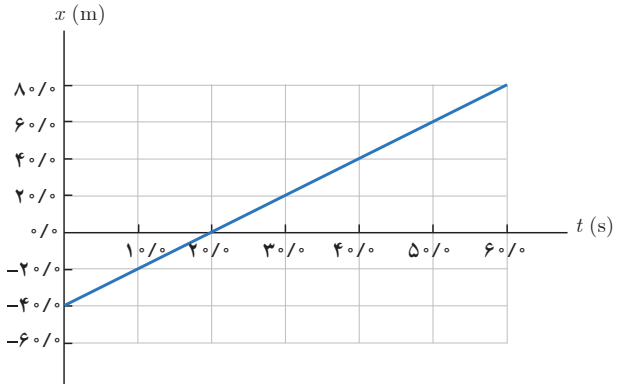

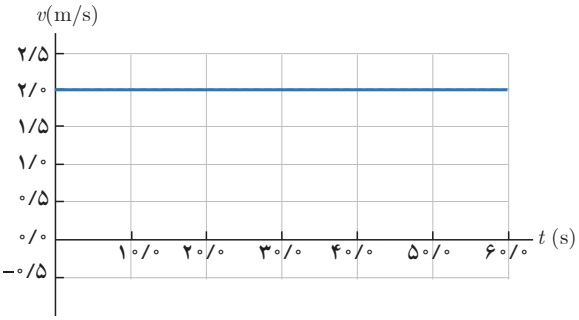

ــ ۱۰

شکل روبه‌رو بخشی از نمودار مکان ــ زمان شخصی را نشان می‌دهد که با سرعت ثابت حرکت می‌کند.

الف) شخص در مبدأ زمان ($t=۰/۰s$) در چه مکانی قرار دارد؟

ب) سرعت حرکت این شخص را به‌دست آورید و نمودار سرعت ــ زمان آن را رسم کنید.

پ) در چه لحظه یا لحظه‌هایی شخص در فاصلهٔ ۲۰/۰ متری از مبدأ محور قرار دارد؟

ت) اگر شخص به مدت ۵/۰۰min به همین صورت حرکت کند، جابه‌جایی وی را در این مدت به‌دست آورید.

پاسخ : الف) با توجه به نمودار مکان ــ زمان، در $t = ۰/۰s$ شخص در مکان اولیهٔ $x_۰ = -۴۰/۰m$ قرار دارد.

ب) با توجه به داده‌های روی نمودار و قرار دادن داده‌های یک لحظهٔ دلخواه (برای مثال $t=۳۰/۰s$ و $x=۲۰/۰m$) در رابطهٔ ۱ــ۷، داریم :

$$x=vt+x_۰ \Rightarrow ۲۰m=v(۳۰s)+(-۴۰m)$$

در نتیجه $v=+۲/۰m/s$ به‌دست می‌آید. علامت مثبت نشان می‌دهد که شخص در جهت محور x حرکت می‌کند. نمودار سرعت ــ زمان مطابق شکل بالا است.

پ) در لحظه‌های $t=۱۰/۰s$ و $t=۳۰/۰s$. توجه کنید که فاصله از مبدأ مکان، $|x|$ است و نه خودِ x.

ت) با قرار دادن $t=۵/۰۰min=۳۰۰s$ در رابطهٔ $\Delta x = v\Delta t$ داریم :

$$\Delta x = v\Delta t \Rightarrow \Delta x=(۲/۰m/s)(۳۰۰s)=۶۰۰m$$

تمرین ۱ــ۶

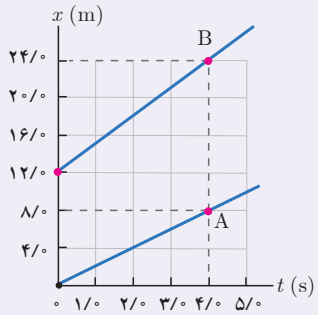

شکل مقابل نمودار مکان ــ زمان دو متحرک A و B را نشان می‌دهد که در راستای محور x حرکت می‌کنند.

سرعت هر متحرک را پیدا کنید و معادلهٔ مکان ــ زمان آنها را بنویسید.

تمرین ۱ــ۷

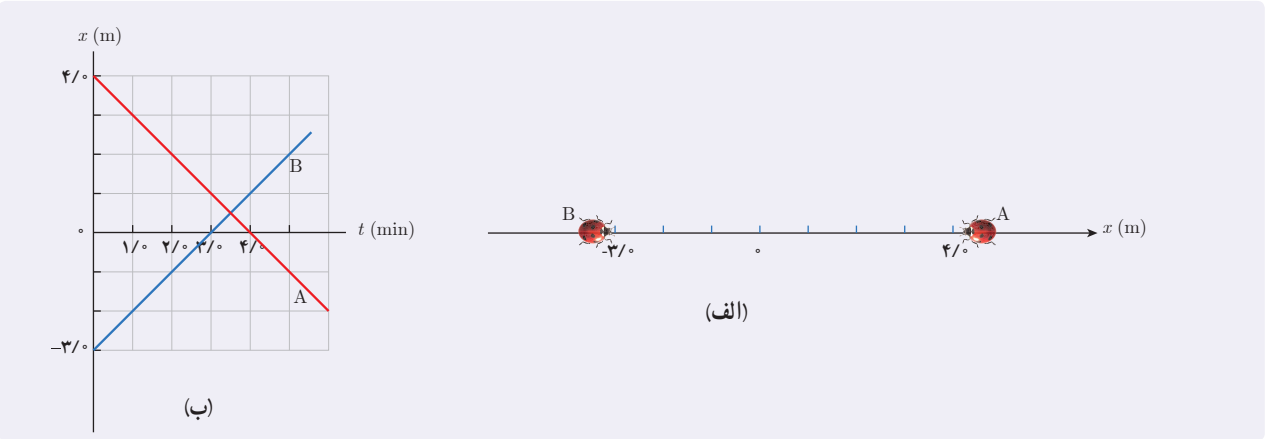

شکل الف، مکان دو کفش‌دوزک A و B را که در راستای محور x حرکت می‌کنند در لحظهٔ $t=۰s$ نشان می‌دهد. نمودار مکان ــ زمان این کفش‌دوزک‌ها در شکل ب رسم شده است.

الف) از روی نمودار به‌طور تقریبی تعیین کنید کفش‌دوزک‌ها در چه لحظه و در چه مکانی به یکدیگر می‌رسند.

ب) با استفاده از معادلهٔ مکان ــ زمان، زمان و مکان هم‌رسی کفش‌دوزک‌ها را پیدا کنید.

۱ــ۳ حرکت با شتاب ثابت

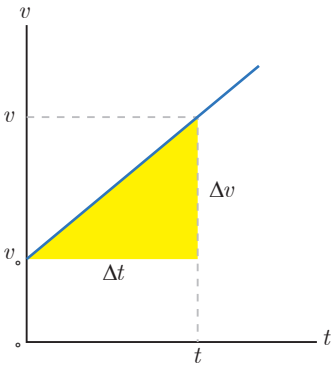

شکل ۱ــ۱۲ نمودار سرعت ــ زمان متحرکی را نشان می‌دهد که در امتداد خط راست حرکت می‌کند. همان‌طور که دیده می‌شود سرعت متحرک با زمان به‌صورت خطی تغییر می‌کند و شیب نمودار سرعت ــ زمان ثابت است. پیش از این و در مثال ۱ــ۸ دیدیم در این شرایط، شتاب متوسط ($a_{av}=\Delta v/\Delta t$) در بازه‌های زمانی مختلف یکسان است. در چنین حرکتی شتاب متوسط در هر بازهٔ زمانی برابر شتاب لحظه‌ای متحرک است، یعنی $a_{av}=a$.

شکل ۱ــ۱۲ نمودار vــt در حرکت با شتاب ثابت با فرض مثبت بودن v_0 و a

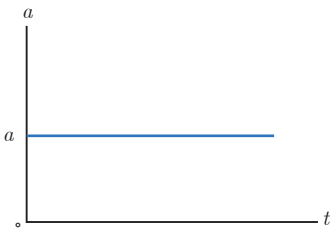

هر گاه شتاب متحرکی در لحظه‌های مختلف یکسان باشد، حرکت جسم را حرکت با شتاب ثابت می‌نامیم (شکل ۱ــ۱۳). حرکت با شتاب ثابت نوع خاصی از حرکت است و در زندگی روزمره، با حرکت اجسامی که شتاب آنها ثابت یا تقریباً ثابت است زیاد سر وکار داریم. جسمی که روی سطحِ هموار یک سراشیبی در حال لغزیدن است، یا جسمی که در حال سقوط است و اثر مقاومت هوا بر آن ناچیز باشد دارای حرکت با شتاب ثابت‌اند. همچنین خودرویی که پس از سبز شدن چراغ، شروع به حرکت می‌کند یا هواپیمایی که روی باند پرواز حرکت می‌کند تا به شرایط لازم برای برخاستن برسد مثال‌هایی از حرکت با شتاب تقریباً ثابت‌اند. به‌دلیل اهمیت و رایج بودن حرکت‌های با شتاب ثابت، در ادامه با معادلات این نوع حرکت آشنا می‌شویم.

شکل ۱ــ۱۳ نمودار aــt در حرکت با شتاب ثابت با فرض مثبت بودن a

معادلهٔ سرعت ــ زمان در حرکت با شتاب ثابت : اگر مانند نمودار شکل ۱ــ۱۲ در $t=0$ سرعت اولیهٔ متحرک v_0 و در لحظهٔ t، سرعت متحرک برابر v باشد در این صورت معادلهٔ ۱ــ۶ را برای حرکت با شتاب ثابت ($a=a_{av}$) در امتداد خط راست می‌توانیم به‌صورت زیر بازنویسی کنیم :

$$v=at+v_0 \qquad \text{(معادلهٔ سرعت ــ زمان در حرکت با شتاب ثابت)} \qquad (۱ــ۸)$$

همان‌طور که دیده می‌شود تغییرات v نسبت به t در معادلهٔ ۱ــ۸ به‌صورت یک تابع خطی است. به همین دلیل سرعت متوسط متحرک در بازهٔ زمانی صفر تا t برابر است با میانگین سرعت متحرک در این دو لحظه، یعنی :

$$v_{av}=\frac{v_0+v}{2} \qquad \text{(معادلهٔ سرعت متوسط در حرکت با شتاب ثابت)} \qquad (۱ــ۹)$$

مثال ۱ــ۱۱

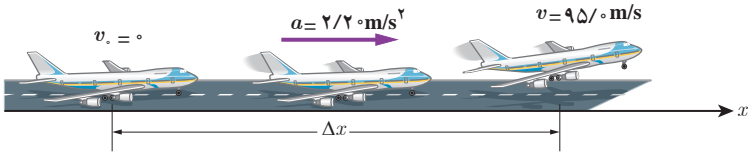

شکل روبه‌رو هواپیمایی را نشان می‌دهد که از حال سکون و با شتاب ثابت روی باند پرواز و در امتداد محور x شروع به حرکت می‌کند.

الف) چه مدت طول می‌کشد تا هواپیما به شرایط برخاستن برسد؟

ب) سرعت متوسط هواپیما در این بازهٔ زمانی چقدر است؟

پ) جابه‌جایی هواپیما در این مدت چقدر است؟

پاسخ : الف) با توجه به ثابت بودن شتاب حرکت هواپیما روی باند پرواز، داده‌های روی شکل را می‌توان در معادلهٔ ۱ــ۸ جای‌گذاری کرد. به این ترتیب داریم :

$$v = at + v_0 \Rightarrow 95/0\,m/s = (2/20\,m/s^2)t + 0/0\,m/s \Rightarrow t = 43/2\,s$$

در اولین فرصتی که سوار هواپیما شدید، نتیجهٔ به‌دست آمده را وارسی کنید!

ب)

$$v_{av} = \frac{v_0 + v}{2} = \frac{0/0\,m/s + 95/0\,m/s}{2} = 47/5\,m/s$$

پ) از رابطهٔ ۱ــ۴ داریم :

$$v_{av} = \frac{\Delta x}{\Delta t} \Rightarrow \Delta x = v_{av}\Delta t = (47/5\,m/s)(43/2\,s) = 2/05 \times 10^3\,m$$

تمرین ۱ــ۸

معادلهٔ سرعت ــ زمان متحرکی که در امتداد محور x حرکت می‌کند در SI به‌صورت $v=-1/8t+2/2$ است.

الف) سرعت متحرک در لحظهٔ $t=4/0\,s$ چقدر است؟ ب) سرعت متوسط متحرک و جابه‌جایی آن در بازهٔ زمانی صفر تا $t=4/0\,s$ چقدر است؟ پ) نمودار سرعت ــ زمان این متحرک را رسم کنید.

فعالیت ۱ــ۲

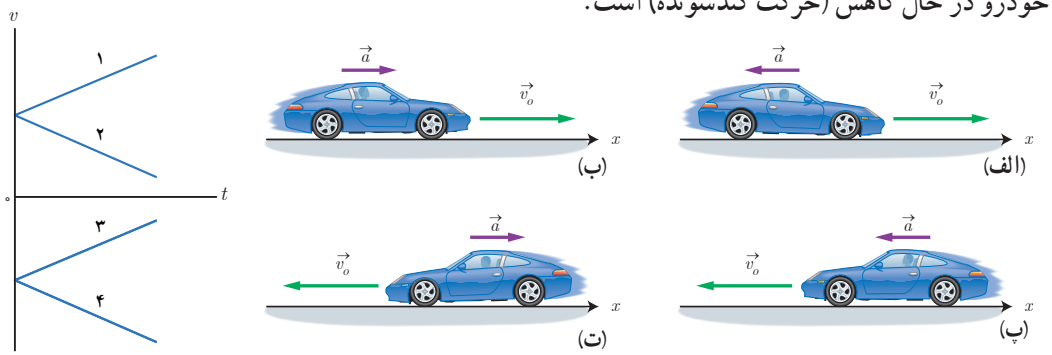

در تمامی حالت‌های شکل زیر، خودروها در امتداد محور x و با شتاب ثابت در حرکت‌اند. حرکت هر یک از خودروها، توسط کدام‌یک از نمودارهای $v-t$ توصیف می‌شود؟ همچنین توضیح دهید تندی کدام خودرو در حال افزایش (حرکت تندشونده) و تندی کدام خودرو در حال کاهش (حرکت کُندشونده) است.

معادلهٔ مکان ــ زمان در حرکت با شتاب ثابت : اگر جسمی که با شتاب ثابت و در امتداد محور x حرکت می‌کند در $t=0$ در مکان x_0 و دارای سرعت v_0 باشد، در این صورت از رابطه‌های ۱ــ۴ و ۱ــ۹ داریم :

$$v_{av}=\frac{\Delta x}{\Delta t}\Rightarrow\frac{v+v_0}{2}=\frac{x-x_0}{t-0}\Rightarrow x=(\frac{v+v_0}{2})t+x_0$$

با قرار دادن رابطهٔ ۱ــ۸ در معادلهٔ بالا داریم :

$$x=(\frac{at+v_0+v_0}{2})t+x_0$$

با ساده‌سازی این رابطه خواهیم داشت :

$$x=\frac{1}{2}at^2+v_0t+x_0 \qquad \text{(معادلهٔ مکان ــ زمان در حرکت با شتاب ثابت)} \qquad (1\text{ــ}10)$$

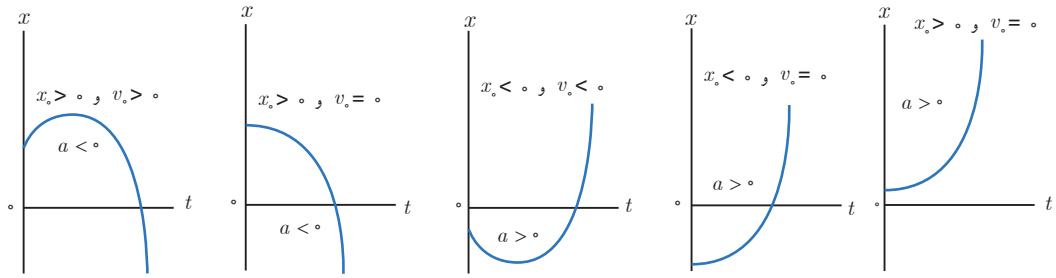

همان‌طور که دیده می‌شود در این نوع حرکت، مکان متحرک تابعی درجهٔ دوم از زمان است. با رسم تابع‌های درجهٔ دوم در ریاضی ۱ پایهٔ دهم آشنا شدید. شکل ۱ــ۱۴ نمودار $x-t$ را برای چند حالت مختلف نشان می‌دهد.

شکل ۱ــ۱۴ نمودارمکان ــ زمان در حرکت با شتاب ثابت برای چند حالت متفاوت

مثال ۱ــ ۱۲

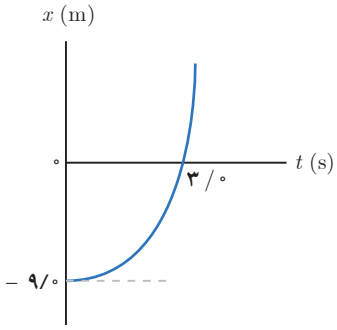

شکل روبه‌رو نمودار مکان ــ زمان متحرکی را نشان می‌دهد که با شتاب ثابت در امتداد محور x حرکت می‌کند. الف) شتاب متحرک را پیدا کنید. ب) معادلهٔ سرعت ــ زمان متحرک را بنویسید و نمودار آن را رسم کنید. پ) جابه‌جایی متحرک را در بازهٔ زمانی صفر تا $3/0\,s$ پیدا کنید. ت) با توجه به اینکه سطح بین نمودار سرعت ــ زمان و محور زمان در هر بازهٔ زمانی برابر جابه‌جایی در آن بازه است، جابه‌جایی متحرک را در بازهٔ زمانی صفر تا $3/0\,s$ حساب کنید و نتیجه را با قسمت پ مقایسه کنید. ث) سرعت متوسط متحرک را در بازهٔ زمانی صفر تا $3/0\,s$ پیدا کنید.

پاسخ : الف) شیب خط‌چین مماس بر منحنی در $t=0/0\,s$ برابر صفر است و نشان‌دهندهٔ این است که سرعت متحرک در این لحظه صفر است ($v_0=0/0\ m/s$). با توجه به داده‌های روی نمودار و معادلهٔ ۱ــ۱۰ داریم :

$$x_0=-9/0\,m \quad , \quad t=3/0\,s \rightarrow x=0/0\,m \quad , \quad v_0=0/0\,m/s$$

$$x=\frac{1}{2}at^2+v_0t+x_0\Rightarrow 0=\frac{1}{2}a(3/0\,s)^2+0+(-9/0\,m)\Rightarrow a=2/0\,m/s^2$$

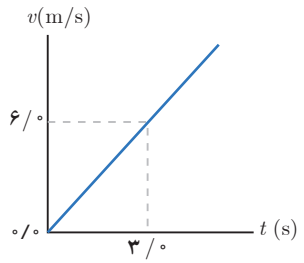

ب) از معادلهٔ ۱ــ۸ داریم :

$$v=at+v_0\Rightarrow v=(2/0\,m/s^2)t+0\Rightarrow v=(2/0\,m/s^2)t$$

نمودار این معادله در شکل روبه‌رو رسم شده است.

پ) با توجه به نمودار مکان ــ زمان، جابه‌جایی متحرک در بازهٔ زمانی (۰/۰s, ۳/۰s) برابر $\Delta x = ۰/۰ - (-۹/۰m) = ۹/۰m$ است.

ت) سطح بین منحنی سرعت و محور زمان در نمودار سرعت ــ زمان، برابر $(\frac{۱}{۲} \times ۶/۰m/s)(۳/۰s) = ۹/۰m$ است که با نتیجهٔ قسمت پ سازگار است.

ث) از رابطهٔ ۱ــ۴ داریم :

$$v_{av} = \frac{\Delta x}{\Delta t} = \frac{۹/۰m}{۳/۰s} = ۳/۰m/s$$

توجه کنید که می‌توانستیم سرعت متوسط در این بازهٔ زمانی را از رابطهٔ $v_{av} = \frac{(v_۰ + v)}{۲}$ نیز حساب کنیم که به همین نتیجه می‌رسد.

تمرین ۱ــ۹

خودرویی با سرعت ۱۸/۰km/h در امتداد مسیری مستقیم از چهارراهی می‌گذرد تندی آن با شتاب $۱/۰m/s^۲$ افزایش می‌یابد. سرعت خودرو پس از ۳۰۰m جابه‌جایی چقدر است؟

معادلهٔ سرعت ــ جابه‌جایی در حرکت با شتاب ثابت : اگر هنگام بررسی حرکت جسمی، زمان t معلوم نباشد، می‌توان از معادلهٔ سرعت ــ جابه‌جایی برای پیدا کردن یکی از کمیت‌های جابه‌جایی Δx، سرعت اولیه $v_۰$، سرعت v، یا شتاب a متحرک استفاده کرد. برای به‌دست آوردن این معادله از رابطه‌های ۱ــ۴ و ۱ــ۹ شروع می‌کنیم. به این ترتیب مشابه آنچه هنگام به‌دست آوردن معادلهٔ مکان ــ زمان دیدیم می‌توان نوشت :

$$x = (\frac{v + v_۰}{۲})t + x_۰$$

با به‌دست آوردن t از معادلهٔ ۱ــ۸ و قرار دادن آن در رابطهٔ بالا داریم :

$$x = (\frac{v + v_۰}{۲})(\frac{v - v_۰}{a}) + x_۰$$

در این صورت داریم :

$$v^۲ = v_۰^۲ + ۲a\Delta x \qquad \text{(معادلهٔ سرعت ــ جابه‌جایی در حرکت با شتاب ثابت)} \qquad (۱ــ۱۱)$$

اگرچه این رابطه را برای بازهٔ زمانی صفر تا t به‌دست آوردیم، برای هر بازهٔ زمانی دلخواه $t_۱$ تا $t_۲$ نیز می‌توانیم از رابطهٔ زیر استفاده کنیم که در آن $x_۱$ و $v_۱$ متناظر با لحظهٔ $t_۱$ و همچنین $x_۲$ و $v_۲$ متناظر با لحظهٔ $t_۲$ هستند.

$$v_۲^۲ = v_۱^۲ + ۲a(x_۲ - x_۱)$$

مثال ۱

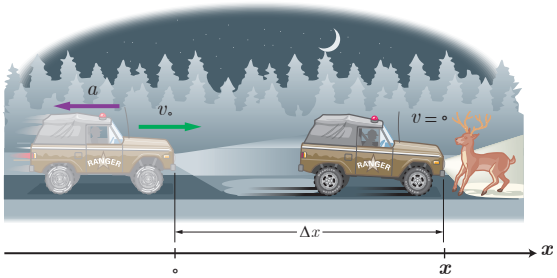

ــ۱۳

محیط‌بان یک پارک حفاظت شده هنگام گشت شبانه، با تندی ۴۰/۰km/h در جاده‌ای مستقیم در حرکت است که ناگهان گوزنِ بدون حرکتی را در جلوی خود می‌بیند و ترمز می‌گیرد (شکل روبه‌رو). حرکت خودرو با شتابی به اندازهٔ $۳/۸۰m/s^۲$ کُند می‌شود تا سرانجام متوقف شود. اگر لحظه‌ای که محیط‌بان ترمز می‌گیرد، گوزن در فاصلهٔ ۲۲/۰ متری از خودرو باشد،

الف) خودرو در چه فاصله‌ای از گوزن متوقف می‌شود؟

ب) چه مدت طول می‌کشد تا خودرو متوقف شود؟

پاسخ : الف) حرکت خودرو را در جهت مثبت محور x فرض می‌کنیم. همچنین برای سادگی، مبدأ زمان و مکان را جایی می‌گیریم که محیط‌بان ترمز گرفته و در نتیجه $x_0 = 0/0\,m$ و $v_0 = 40/0\,km/h = 11/1\,m/s$ است. از طرفی، چون سرعت خودرو در جهت محور x به‌تدریج در حال کاهش است، شتاب آن بر خلاف جهت محور x و در نتیجه منفی خواهد شد. به این ترتیب از معادلهٔ ۱ــ۱۱ داریم :

$$v^2 - v_0^2 = 2a(x - x_0) \Rightarrow 0 - (11/1\,m/s)^2 = 2(-3/80\,m/s^2)(x - 0)$$

در نتیجه $x = 16/2\,m$ و خودرو در فاصلهٔ $(22/0\,m - 16/2\,m) = 5/80\,m$ از گوزن متوقف می‌شود و خوشبختانه برخوردی بین خودرو و گوزن صورت نمی‌گیرد.

ب) از رابطهٔ ۱ــ۸ داریم :

$$v = at + v_0 \Rightarrow 0/0\,m/s = (-3/80\,m/s^2)t + 11/1\,m/s \Rightarrow t = 2/92\,s$$

مثال ۱ــ۱۴

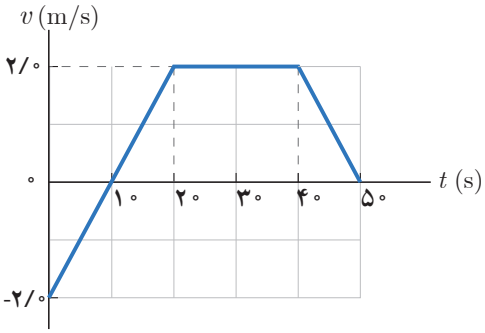

متحرکی که در راستای محور x حرکت می‌کند در لحظهٔ $t = 0$ از مکان $x_0 = 0$ می‌گذرد. نمودار سرعت ــ زمان این متحرک مطابق شکل روبه‌رو است.

الف) متحرک در کدام بازهٔ زمانی، در جهت محور x و در کدام بازهٔ زمانی در خلاف جهت محور x حرکت کرده است؟

ب) در چه لحظه یا لحظه‌هایی جهت حرکت متحرک تغییر کرده است؟

پ) با توجه به نمودار سرعت ــ زمان توضیح دهید در کدام بازه‌های زمانی حرکت جسم تندشونده و یا کُندشونده است.

ت) مکان متحرک را در هر یک از لحظه‌های $t_1 = 10\,s$، $t_2 = 20\,s$، $t_3 = 40\,s$ و $t_4 = 50\,s$ پیدا کنید و روی محور x نشان دهید.

ث) مسیر حرکت متحرک را رسم کنید و با توجه به آن، جابه‌جایی و مسافت طی شده را در کل زمان حرکت پیدا کنید.

ج) مساحت سطح زیر نمودار vــt را حساب کنید و مقدار آن را با جابه‌جایی متحرک در قسمت قبل مقایسه کنید. مساحت بخشی از سطح را که زیر محور است منفی بگیرید.

پاسخ : الف) با توجه به نمودار، در بازهٔ زمانی صفر تا $t_1 = 10\,s$، سرعت متحرک منفی است و بنابراین در جهت منفی محور x حرکت کرده است. همچنین در بازهٔ زمانی $t_1 = 10\,s$ تا $t_4 = 50\,s$، سرعت متحرک مثبت است و بنابراین در جهت مثبت محور x حرکت کرده است.

ب) تنها در لحظهٔ $t_1 = 10\,s$ علامت سرعت و در نتیجه جهت حرکت متحرک تغییر کرده است.

پ) در بازهٔ زمانی صفر تا $t_1 = 10\,s$، تندی در حال کاهش و در نتیجه حرکت کُندشونده است.

در بازهٔ زمانی $t_1 = 10\,s$ تا $t_2 = 20\,s$، تندی در حال افزایش و در نتیجه حرکت تندشونده است.

در بازهٔ زمانی $t_2 = 20\,s$ تا $t_3 = 40\,s$، حرکت با سرعت ثابت است.

در بازهٔ زمانی $t_3 = 40\,s$ تا $t_4 = 50\,s$، تندی در حال کاهش و در نتیجه حرکت کُندشونده است.

ت) در بازهٔ زمانی صفر تا $t_2 = 20\,s$ حرکت با شتاب ثابت است. به این ترتیب از معادلهٔ ۱ــ۸ داریم :

$$v = at + v_0 \Rightarrow (2/0\,m/s) = a(20\,s) + (-2/0\,m/s) \Rightarrow a = 0/20\,m/s^2$$

در این صورت با توجه به معادلهٔ ۱ــ۱۰، در لحظهٔ $t_1 = 10\,s$ داریم :

$$x = \frac{1}{2}at^2 + v_0 t + x_0 \Rightarrow x_1 = \frac{1}{2}(0/20\,m/s^2)(10\,s)^2 + (-2/0\,m/s)(10\,s) + 0 \Rightarrow x_1 = -10\,m$$

در لحظهٔ $t_۲ = ۲۰s$ داریم :

$$x = \frac{۱}{۲}at^۲ + v_۰t + x_۰ \Rightarrow x_۲ = \frac{۱}{۲}(۰/۲۰m/s^۲)(۲۰s)^۲ + (-۲/۰m/s)(۲۰s) + ۰ \Rightarrow x_۲ = ۰$$

در بازهٔ زمانی ۲۰s تا ۴۰s، حرکت با سرعت ثابت روی خط راست است. به این ترتیب با توجه به معادلهٔ ۱ـ۷، جابه‌جایی در این بازهٔ زمانی برابر است با :

$$\Delta x = v\Delta t \Rightarrow \Delta x = (۲/۰m/s)(۴۰s - ۲۰s) = ۴۰m$$

در نتیجه متحرک در لحظهٔ $t_۳ = ۴۰s$ در مکان $x_۳ = x_۲ + \Delta x = ۰ + ۴۰m = ۴۰m$ قرار دارد.

در بازهٔ زمانی ۴۰s تا ۵۰s، حرکت با شتاب ثابت است. به این ترتیب داریم :

$$\Delta x = (\frac{v_۱ + v_۲}{۲})\Delta t = (\frac{۲/۰m/s + ۰}{۲})(۱۰s) \Rightarrow \Delta x = ۱۰m$$

در نتیجه متحرک در لحظهٔ $t_۴ = ۵۰s$ در مکان $x_۴ = x_۳ + \Delta x = ۴۰m + ۱۰m = ۵۰m$ قرار دارد.

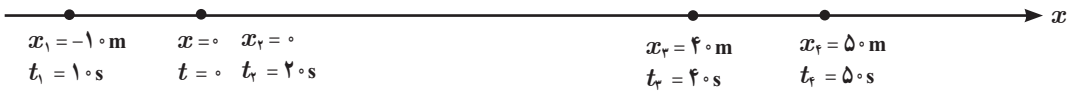

ث) در شکل زیر جابه‌جایی و مسافت طی شده توسط متحرک در کل زمان حرکت نشان داده شده است.

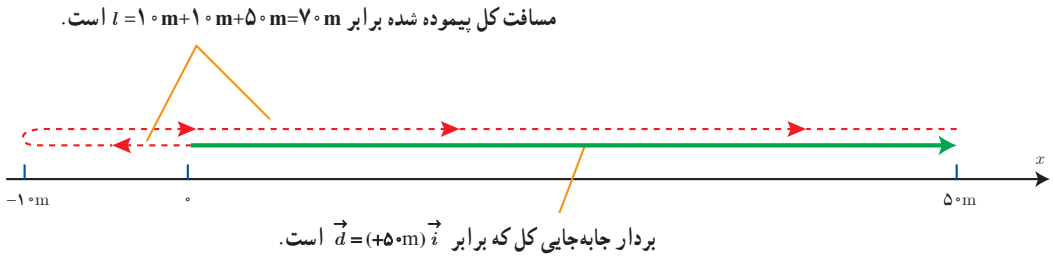

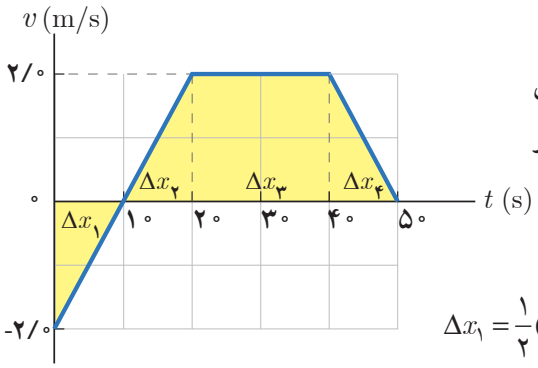

ج) مساحت سطح زیر نمودار سرعت ــ زمان که با رنگ زرد در شکل مشخص شده است، برابر جابه‌جایی متحرک است. به این ترتیب برای هر یک از بازه‌های زمانی داریم :

$$\Delta x_۱ = \frac{۱}{۲}(-۲/۰m/s)(۱۰s) = -۱۰m \qquad \Delta x_۲ = \frac{۱}{۲}(۲/۰m/s)(۱۰s) = ۱۰m$$

$$\Delta x_۳ = (۲/۰m/s)(۲۰s) = ۴۰m \qquad \Delta x_۴ = \frac{۱}{۲}(۲/۰m/s)(۱۰s) = ۱۰m$$

$$\Delta x = \Delta x_۱ + \Delta x_۲ + \Delta x_۳ + \Delta x_۴ = -۱۰m + ۱۰m + ۴۰m + ۱۰m = ۵۰m$$

همان‌طور که از نتیجهٔ بالا دیده می‌شود، مساحت سطح بین نمودار سرعت ــ زمان و محور زمان در کل زمان حرکت، با جابه‌جایی متحرک برابر است.

پرسش ۱ــ۷

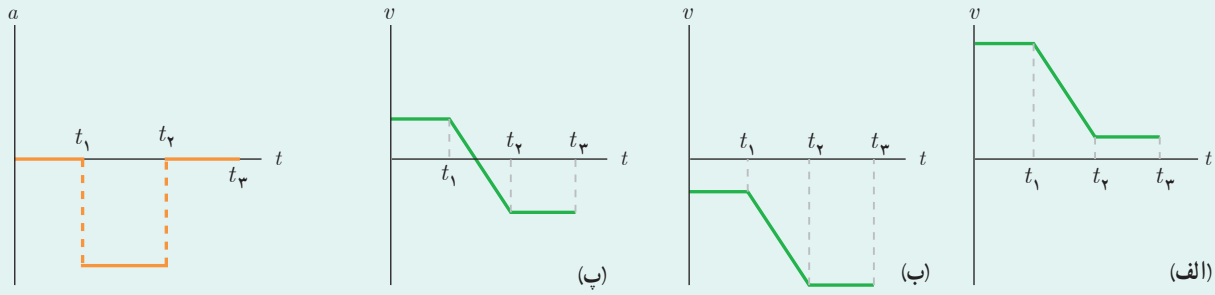

نمودار شتاب ــ زمان متحرکی که در امتداد محور x حرکت می‌کند مطابق شکل زیر است. توضیح دهید چگونه هر یک از نمودارهای سرعت ــ زمان شکل‌های الف، ب و پ می‌تواند متناظر با این نمودار شتاب ــ زمان باشد.

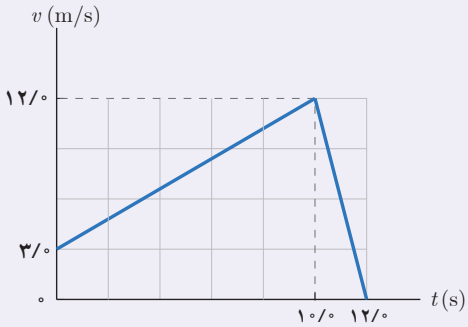

تمرین ۱ــ۱۰

آهویی در مسیری مستقیم در امتداد محور x می‌دود. نمودار سرعت ــ زمان آهو در بازهٔ زمانی صفر تا ۱۲/۰s مطابق شکل است. در این بازهٔ زمانی

الف) مسافت کل پیموده شده توسط آهو را به‌دست آورید.

ب) جابه‌جایی آهو را پیدا کنید.

پ) نمودار شتاب ــ زمان آهو را رسم کنید.

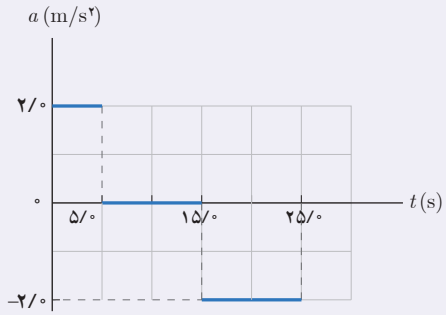

تمرین ۱ــ۱۱

شکل مقابل نمودار شتاب ــ زمان یک ماشین اسباب بازی را نشان می‌دهد که در امتداد محور x حرکت می‌کند. با فرض $x_۰=۰$ و $v_۰=۰$، در بازهٔ زمانی صفر تا ۲۵/۰s،

الف) نمودارهای سرعت ــ زمان و مکان ــ زمان این ماشین را رسم کنید.

ب) با توجه به نمودار سرعت ــ زمان، مشخص کنید در کدام یک از بازه‌های زمانی، حرکت ماشین تندشونده، کُندشونده یا با سرعت ثابت است.

پ) شتاب متوسط ماشین را پیدا کنید.

ت) جابه‌جایی ماشین را پیدا کنید.

۱ــ۴ سقوط آزاد

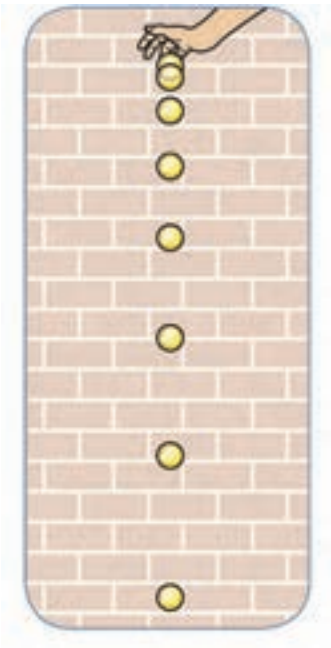

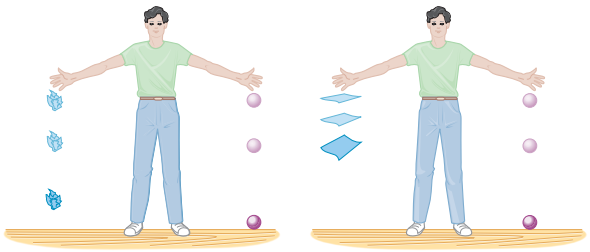

وقتی گلوله‌ای را رها می‌کنیم اثر مقاومت هوا هنگام حرکت آن ناچیز است، ولی وقتی برگهٔ کاغذی را رها می‌کنیم اثر مقاومت هوا را هنگام حرکت آن نمی‌توان نادیده گرفت. با مقایسهٔ زمان سقوط گلوله و برگهٔ کاغذ، به‌سادگی می‌توان تفاوت اثر مقاومت هوا را روی حرکت این دو جسم تجربه کرد (شکل ۱ــ۱۵ الف). حال اگر برگهٔ کاغذ را مچاله کنیم، اثر مقاومت هوا هنگام سقوط آن به‌طور چشمگیری کاهش می‌یابد (شکل ۱ــ۱۵ ب). جسمی که تحت تأثیر جاذبهٔ گرانشی، در نزدیکی سطح

شکل ۱ـ۱۶ تصویری از یک توپ در حال سقوط آزاد، که در بازه‌های زمانی مساوی و متوالی رسم شده است.

زمین سقوط می‌کند و اثر مقاومت هوا را بتوان برای آن نادیده گرفت، آشناترین مثال برای حرکت با شتاب ثابت است. این حرکت آرمانی، سقوط آزاد نامیده می‌شود. شکل ۱ـ۱۶ تصویری پی‌درپی از یک توپ در حال سقوط آزاد را نشان می‌دهد که برای بازه‌های زمانی مساوی رسم شده است. فاصلهٔ رو به افزایش بین تصویرها نشان می‌دهد که سرعت توپ به‌طور پیوسته در حال افزایش است؛ یعنی توپ به طرف پایین شتاب می‌گیرد.

حرکت سقوط آزاد، افزون بر رها کردن جسم، شامل پرتاب کردن جسم رو به پایین یا رو به بالا نیز می‌شود. در هر سه حالت یاد شده، جهت شتاب رو به پایین و اندازهٔ آن ثابت است و معمولاً $g = ۹/۸\ m/s^۲$ فرض می‌شود. در اینجا تنها حرکت سقوط آزاد اجسام بدون سرعت اولیه بررسی می‌شود[۱].

(الف) (ب)

شکل ۱ـ۱۵ تجربه‌ای ساده برای مقایسهٔ اثر مقاومت هوا روی حرکت سقوط آزاد گلوله، برگهٔ کاغذ و برگهٔ کاغذ مچاله شده

سقوط آزاد بدون سرعت اولیه : با توجه به اینکه در این کتاب تنها سقوط آزاد بدون سرعت اولیه بررسی می‌شود، معادله‌های مورد استفاده برای حل مسئله‌های این حرکت، با فرض اینکه جهت رو به بالا را مثبت بگیریم، با قرار دادن $v_۰=۰$، y به‌جای x و $-g$ به‌جای a در معادله‌های حرکت با شتاب ثابت بر مسیر مستقیم به‌دست می‌آید. به این ترتیب معادله‌های سقوط آزاد بدون سرعت اولیه به‌صورت زیر است :

$$v = -gt \qquad (۱ـ۱۲)$$

$$y = -\frac{۱}{۲}gt^۲ + y_۰ \qquad (۱ـ۱۳)$$

$$v^۲ = -۲g(y-y_۰) \qquad (۱ـ۱۴)$$

اگر در $t=۰$ جسم در مبدأ مکان باشد ($y_۰=۰$) معادله‌ها را به شکل ساده‌تری نیز می‌توان نوشت.

مثال ۱ـ۱۵

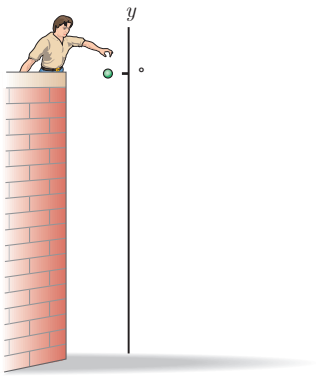

شکل مقابل شخصی را نشان می‌دهد که از بالای دیواری بلند، گلوله‌ای را رها می‌کند.

الف) پس از $۱/۰s$ گلوله چه مسافتی را طی می‌کند و سرعت آن به چقدر می‌رسد؟

ب) اگر ارتفاع دیوار $۱۰/۰m$ باشد سرعت برخورد گلوله به سطح زمین و مدت زمان کل حرکت آن را پیدا کنید.

پاسخ : الف) جهت بالا را مثبت و مبدأ مکان را محل رها شدن جسم فرض می‌کنیم.

به این ترتیب از معادلهٔ ۱ـ۱۳ داریم :

۱ـ آموزش سایر حالت‌های سقوط آزاد خارج از برنامهٔ درسی این کتاب است و ارزشیابی از آن نباید انجام شود.

$$y=-\frac{1}{2}gt^2+y_0 \Rightarrow y=-\frac{1}{2}(9/8\,m/s^2)(1/0\,s)^2+0 \Rightarrow y\simeq -4/9\,m$$

جابه‌جایی گلوله در این مدت $\Delta y=y-y_0=-4/9m$ و مسافت طی شده $4/9m$ است.

همچنین با استفاده از معادلهٔ ۱ــ۱۲ سرعت گلوله پس از $1/0s$ برابر است با :

$$v=-gt=-(9/8m/s^2)(1/0s)=-9/8m/s$$

حرکت سقوط آزاد، حرکتی با شتاب ثابت $g=9/8m/s^2$ است، لذا با توجه به مفهوم شتاب، تندی گلوله در هر ثانیه $9/8m/s$ افزایش می‌یابد. به‌طوری که تندی گلوله در پایان ثانیهٔ اول به $9/8m/s$ می‌رسد.

ب) برای پیدا کردن سرعت برخورد گلوله با زمین از معادلهٔ ۱ــ۱۴ داریم :

$$v^2=-2g(y-y_0)=-2(9/8m/s^2)(-10/0m-0)=196m^2/s^2 \Rightarrow v=\pm 14m/s$$

چون جهت بالا را مثبت فرض کردیم، علامت منفی برای سرعت برخورد گلوله با سطح زمین قابل قبول است، یعنی $v=-14\ m/s$.

به دو روش می‌توان زمان کل را به‌دست آورد. از معادله‌های ۱ــ۱۲ و ۱ــ۱۳ داریم :

$$v=-gt \Rightarrow -14/0m/s=-(9/8m/s^2)t \Rightarrow t=1/4s$$

$$y=-\frac{1}{2}gt^2+y_0=-10m=-\frac{1}{2}(9/8\,m/s^2)t^2+0 \Rightarrow t^2=2/0 \Rightarrow t=1/4\,s$$

مثال ۱ــ ۱۶

سنگی از صخره‌ای به ارتفاع $122/5m$ نسبت به سطح زمین آزادانه سقوط می‌کند.

الف) زمان سقوط آزاد سنگ را به‌دست آورید.

ب) سرعت متوسط سنگ را در حین سقوط آزاد پیدا کنید.

پ) جابه‌جایی سنگ را بین دو لحظهٔ $t_1=3/0s$ و $t_2=4/0s$ به‌دست آورید.

ت) نمودارهای مکان ــ زمان، سرعت ــ زمان و شتاب ــ زمان سنگ را رسم کنید.

پاسخ : الف) جهت بالا را مثبت و مبدأ مکان را محل رها شدن سنگ فرض می‌کنیم. به این ترتیب از معادلهٔ ۱ــ۱۳ داریم :

$$y=-\frac{1}{2}gt^2+y_0 \Rightarrow -122/5\,m=-\frac{1}{2}(9/8\,m/s^2)t^2+0 \Rightarrow t=5/0\,s$$

ب) رابطهٔ ۱ــ۴ را برای امتداد قائم می‌توان به‌صورت $v_{av}=\Delta y/\Delta t$ در نظر گرفت. به این ترتیب داریم :

$$v_{av}=\frac{\Delta y}{\Delta t}=\frac{-122/5\,m}{5/0\,s}=-24\,m/s$$

پ) ابتدا با استفاده از رابطهٔ ۱ــ۱۳ جابه‌جایی سنگ را تا هر یک از لحظه‌های $t_1=3/0s$ و $t_2=4/0s$ پیدا می‌کنیم. سپس با کم کردن این دو جابه‌جایی از یکدیگر، جابه‌جایی سنگ بین این دو لحظه به‌دست می‌آید.

$$y=-\frac{1}{2}gt^2+y_0 \Rightarrow y_1=-\frac{1}{2}(9/8\,m/s^2)(3/0\,s)^2+0 \Rightarrow y_1=-44\,m$$

$$y=-\frac{1}{2}gt^2+y_0 \Rightarrow y_2=-\frac{1}{2}(9/8\,m/s^2)(4/0\,s)^2+0 \Rightarrow y_4=-78\,m$$

$$\Delta y=y_2-y_1=-78m-(-44m)=-34m$$

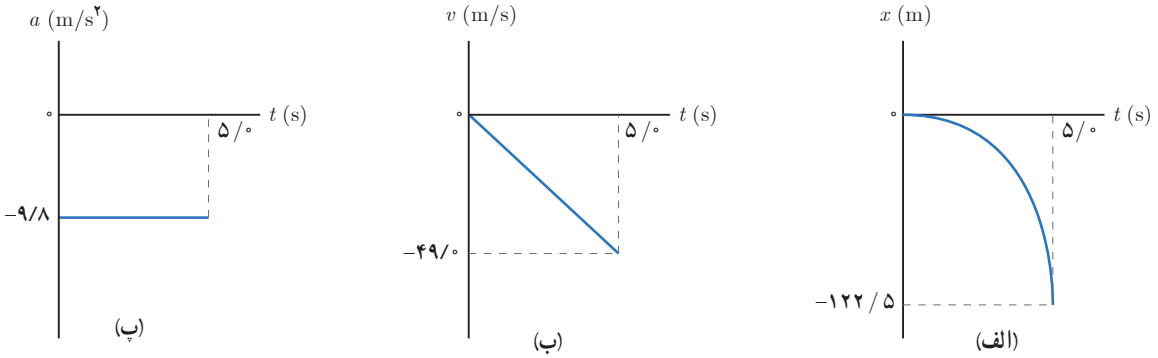

ت) برای رسم نمودار سرعت ــ زمان به سرعت جسم در لحظهٔ برخورد با زمین نیاز داریم. با استفاده از رابطهٔ ۱ــ۱۲ سرعت برخورد سنگ با زمین برابر $v = -gt = -(۹/۸\,m/s^۲)(۵/۰\,s) = -۴۹\,m/s$ است. نمودارهای مکان ــ زمان، سرعت ــ زمان و شتاب ــ زمان سنگ به ترتیب در شکل‌های الف، ب و پ رسم شده است.

تمرین ۱ــ۱۲

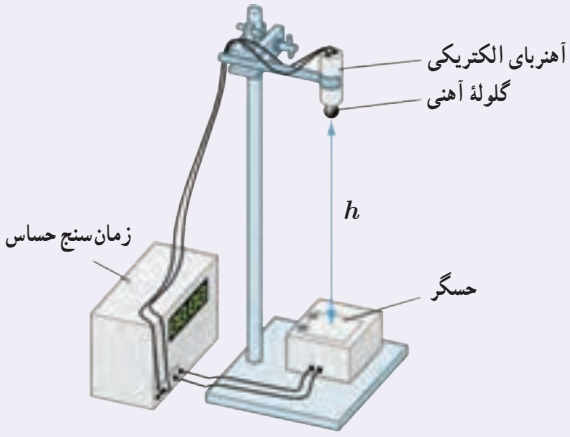

شکل مقابل اسباب انجام آزمایش ساده‌ای را نشان می‌دهد که به کمک آن می‌توان شتاب گرانش را در محل آزمایش اندازه گرفت.

الف) به نظر شما این وسیلهٔ آزمایش چگونه کار می‌کند؟

ب) در یک آزمایش نوعی، داده‌های زیر به‌دست آمده است:

$t = ۰/۲۳۰\,s$ و $h = ۰/۲۷\,m$

با توجه به این داده‌ها، اندازهٔ شتاب گرانش در محل آزمایش چقدر به‌دست می‌آید؟ (اشاره: اگر وسایل مشابهی در آزمایشگاه مدرسه دارید، شتاب گرانش محل خود را به کمک آن اندازه‌گیری کنید.)

تمرین ۱ــ۱۳

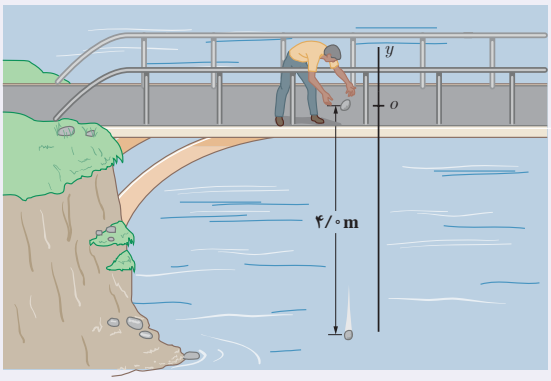

شکل مقابل شخصی را نشان می‌دهد که ابتدا سنگی را از بالای پلی به داخل رودخانه‌ای رها کرده است. وقتی سنگ مسافت ۴/۰m را طی می‌کند سنگ دیگری دوباره از همان ارتفاع توسط شخص رها می‌شود. توضیح دهید آیا با گذشت زمان و تا قبل از برخورد سنگ اول به سطح آب رودخانه، فاصلهٔ بین دو سنگ کاهش یا افزایش می‌یابد یا تغییری نمی‌کند.

۱ـ۱ شناخت حرکت

۱.

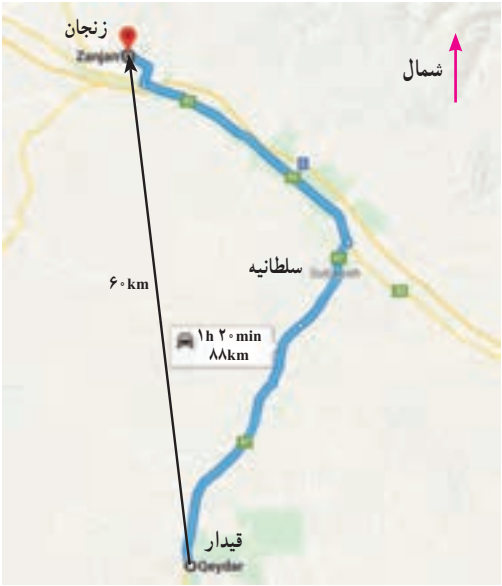

با توجه به داده‌های نقشهٔ شکل زیر،

الف) تندی متوسط و اندازهٔ سرعت متوسط خودرو را پیدا کنید.

ب) مفهوم فیزیکی این دو کمیت چه تفاوتی با یکدیگر دارد؟

پ) در چه صورت تندی متوسط و اندازهٔ سرعت متوسط می‌توانست تقریباً با یکدیگر برابر باشد؟

۲.

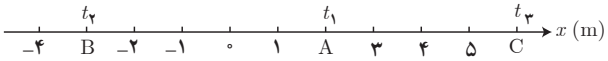

متحرکی مطابق شکل در لحظهٔ t_1 در نقطهٔ A، در لحظهٔ t_2 در نقطهٔ B و در لحظهٔ t_3 در نقطهٔ C قرار دارد.

الف) بردارهای مکان متحرک را در هر یک از این لحظه‌ها روی محور x رسم کنید و برحسب بردار یکه بنویسید.

ب) بردار جابه‌جایی متحرک را در هر یک از بازه‌های زمانی t_1 تا t_2، t_2 تا t_3 و t_1 تا t_3 به‌دست آورید.

۳.

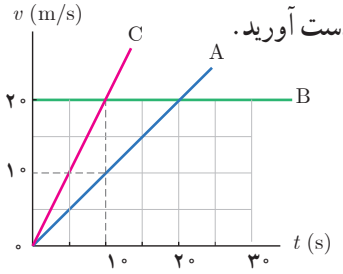

در شکل زیر نمودار سرعت ــ زمان سه متحرک نشان داده شده است.

الف) شتاب سه متحرک را به طور کیفی با یکدیگر مقایسه کنید.

ب) شتاب هر متحرک را به دست آورید.

پ) در بازهٔ زمانی ۰s تا ۱۰s جابه‌جایی این سه متحرک را پیدا کنید.

۴.

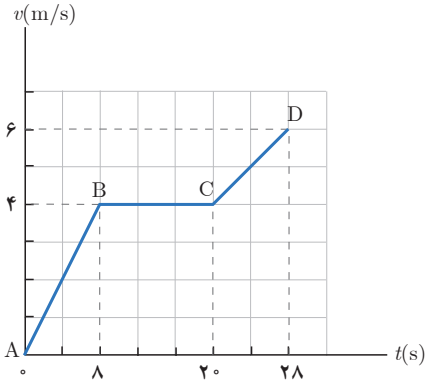

شکل زیر نمودار سرعت ــ زمان متحرکی را که در امتداد محور x حرکت می‌کند در مدت ۲۸ ثانیه نشان می‌دهد.

الف) شتاب در هر یک از مرحله‌های AB، BC و CD چقدر است؟

ب) شتاب متوسط در بازهٔ زمانی صفر تا ۲۸ ثانیه چقدر است؟

پ) جابه‌جایی متحرک را در این بازهٔ زمانی پیدا کنید.

۵.

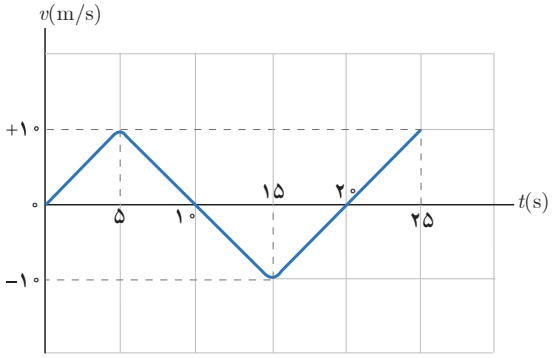

نمودار سرعت ــ زمان متحرکی مطابق شکل زیر است.

الف) نمودار شتاب ــ زمان این متحرک را رسم کنید.

ب) اگر $x_0 = -10\,m$ باشد نمودار مکان ــ زمان متحرک را رسم کنید.

۶.

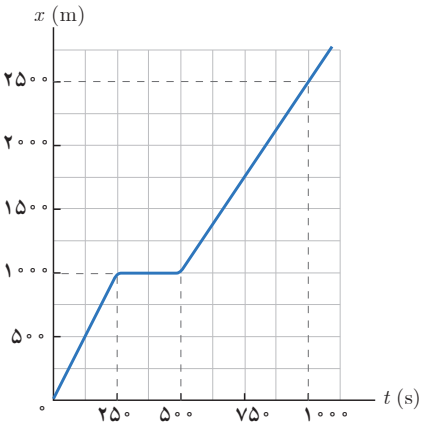

شکل زیر نمودار مکان ــ زمان حرکت یک دوندهٔ دوی نیمه‌استقامت را در امتداد یک خط راست نشان می‌دهد.

الف) در کدام بازهٔ زمانی دونده سریع‌تر دویده است؟

ب) در کدام بازهٔ زمانی، دونده ایستاده است؟

پ) سرعت دونده را در بازهٔ زمانی ۰s تا ۲۵۰s حساب کنید.

ت) سرعت دونده را در بازهٔ زمانی ۵۰۰s تا ۱۰۰۰s حساب کنید.

ث) سرعت متوسط دونده را در بازهٔ زمانی ۰s تا ۱۰۰۰s حساب کنید.

۷.

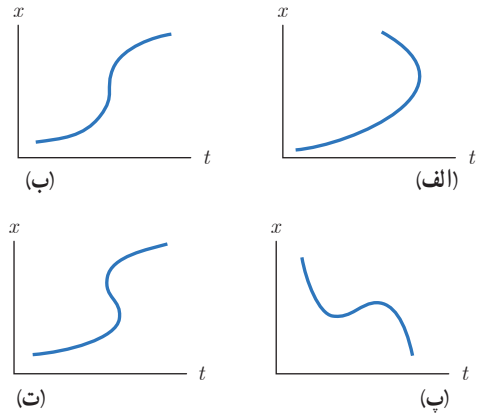

توضیح دهید کدام یک از نمودارهای مکان ــ زمان شکل زیر می‌تواند نشان‌دهندهٔ نمودار xــt یک متحرک باشد.

۸.

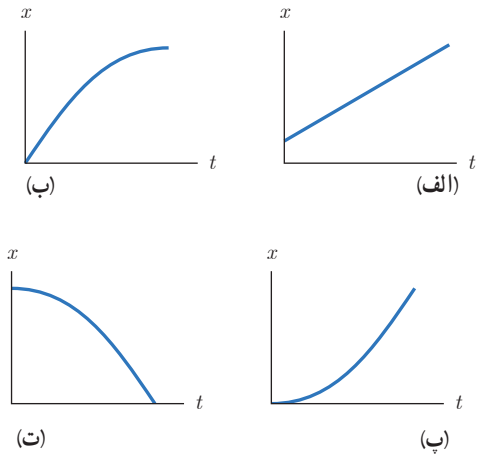

توضیح دهید از نمودارهای مکان ــ زمان شکل زیر کدام موارد حرکت متحرکی را توصیف می‌کند که از حال سکون شروع به حرکت کرده و به‌تدریج بر تندی آن افزوده شده است.

۹.

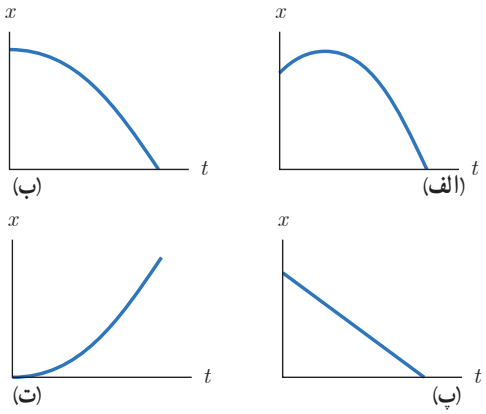

توضیح دهید کدام یک از نمودارهای مکان ــ زمان نشان داده شده، حرکت متحرکی را توصیف می‌کند که سرعت اولیهٔ آن در جهت محور x و شتاب آن بر خلاف جهت محور x است.

۱۰.

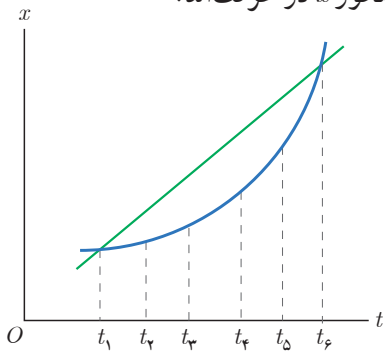

شکل زیر نمودار مکان ــ زمان دو خودرو را نشان می‌دهد که در جهت محور x در حرکت‌اند.

الف) در چه لحظه‌هایی دو خودرو از کنار یکدیگر می‌گذرند؟

ب) در چه لحظه‌ای تندی دو خودرو تقریباً یکسان است؟

پ) سرعت متوسط دو خودرو را در بازهٔ زمانی t_1 تا t_6 با هم مقایسه کنید.

۱۱.

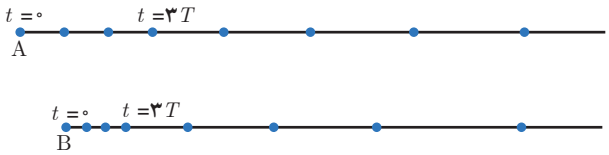

هر یک از شکل‌های زیر مکان یک خودرو را در لحظه‌های $t=0$، $t=T$، $t=2T$، ... و $t=7T$ نشان می‌دهد. هر دو خودرو در لحظهٔ $t=3T$ شتاب می‌گیرند. توضیح دهید،

الف) سرعت اولیهٔ کدام خودرو بیشتر است.

ب) سرعت نهایی کدام خودرو بیشتر است.

پ) کدام خودرو شتاب بیشتری دارد.

۱۲. معادلهٔ حرکت جسمی در SI به‌صورت $x = t^3 - 3t^2 + 4$ است.

الف) مکان متحرک را در $t = 0\,s$ و $t = 2\,s$ به‌دست آورید.

ب) سرعت متوسط جسم را در بازهٔ زمانی صفر تا ۲ ثانیه پیدا کنید.

۱۳.

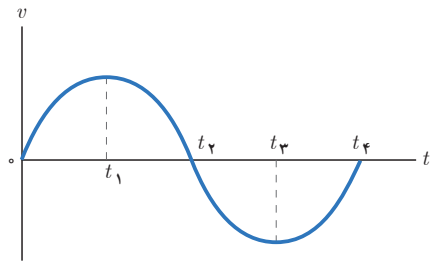

نمودار سرعت ــ زمان متحرکی در شکل زیر نشان داده شده است. تعیین کنید در کدام بازه‌های زمانی بردار شتاب در جهت محور x و در کدام بازه‌های زمانی در خلاف جهت محور x است.

۱ــ۲ حرکت با سرعت ثابت

۱۴. جسمی با سرعت ثابت بر مسیری مستقیم در حرکت است. اگر جسم در لحظهٔ $t_1 = 5.0\,s$ در مکان $x_1 = 6.0\,m$ و در لحظهٔ $t_2 = 20.0\,s$ در مکان $x_2 = 36.0\,m$ باشد،

الف) معادلهٔ مکان ــ زمان جسم را بنویسید.

ب) نمودار مکان ــ زمان جسم را رسم کنید.

۱۵.

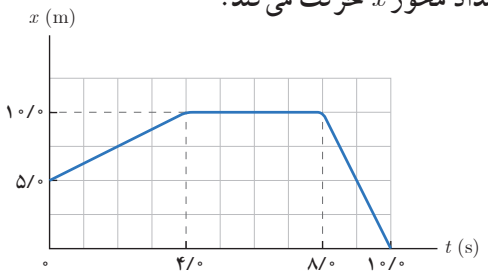

شکل زیر نمودار مکان ــ زمان متحرکی را نشان می‌دهد که در امتداد محور x حرکت می‌کند.

الف) جابه‌جایی و مسافت پیموده شده توسط متحرک در کل زمان حرکت چقدر است؟

ب) سرعت متوسط متحرک را در هر یک از بازه‌های زمانی ۰/۰s تا ۴/۰s، ۴/۰s تا ۸/۰s، ۸/۰s تا ۱۰/۰s و همچنین در کل زمان حرکت به‌دست آورید.

پ) معادلهٔ حرکت متحرک را در هر یک از بازه‌های زمانی ۰/۰s تا ۴/۰s، ۴/۰s تا ۸/۰s، و ۸/۰s تا ۱۰/۰s بنویسید.

ت) نمودار سرعت ــ زمان متحرک را رسم کنید.

۱۶.

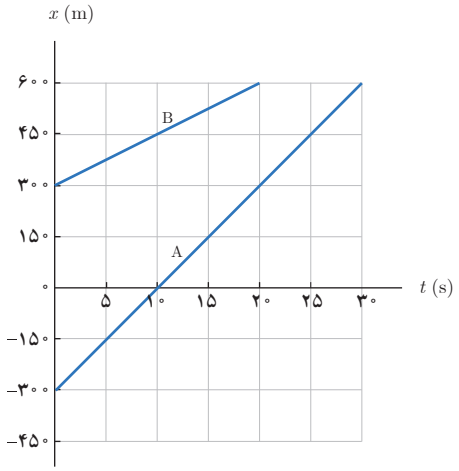

شکل زیر نمودار مکان ــ زمان دو خودرو را نشان می‌دهد که روی خط راست حرکت می‌کنند.

الف) معادلهٔ حرکت هر یک از آنها را بنویسید.

ب) اگر خودروها با همین سرعت حرکت کنند، در چه زمان و مکانی به هم می‌رسند؟

۱۷. دانستن محل قرارگیری یک ماهواره در مأموریت‌های فضایی و اطمینان از اینکه ماهواره در مدار پیش‌بینی شده قرار گرفته، یکی از مأموریت‌های کارشناسان فضایی است. بدین منظور تَپ‌های الکترومغناطیسی را که با سرعت نور در فضا حرکت می‌کنند، به طرف ماهوارهٔ موردنظر می‌فرستند و بازتاب آن توسط ایستگاه زمینی دریافت می‌شود. اگر زمان رفت و برگشت یک تپ ۰/۲۴ ثانیه باشد، فاصلهٔ ماهواره از ایستگاه زمینی، تقریباً چقدر است؟

۱ــ۳ حرکت با شتاب ثابت

۱۸.

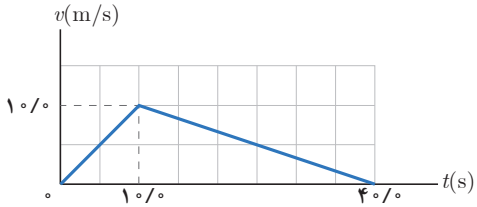

نمودار vــt متحرکی که در امتداد محور x حرکت می‌کند مطابق شکل زیر است. سرعت متوسط متحرک در بازهٔ زمانی ۰/۰s تا ۵/۰s چند برابر سرعت متوسط آن در بازهٔ زمانی ۲۵/۰s تا ۴۰/۰s است؟

۱۹.

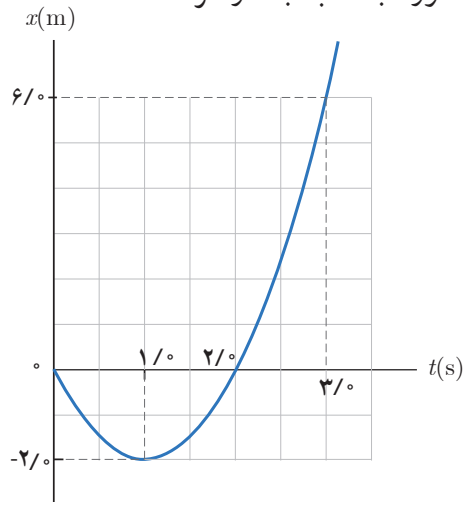

شکل زیر نمودار مکان ــ زمان متحرکی را نشان می‌دهد که در امتداد محور x با شتاب ثابت در حرکت است.

الف) سرعت متوسط متحرک در بازهٔ زمانی صفر تا ۳/۰ ثانیه، چند متر بر ثانیه است؟

ب) معادلهٔ مکان ــ زمان متحرک را بنویسید.

پ) سرعت متحرک را در لحظهٔ $t=۳/۰s$ پیدا کنید.

پ) نمودار سرعت ــ زمان متحرک را رسم کنید.

۲۰. متحرکی در امتداد محور x و با شتاب ثابت در حرکت است. در مکان $x=+۱۰m$ سرعت متحرک $+۴m/s$ و در مکان $x=+۱۹m$ سرعت متحرک $+۱۸km/h$ است.

الف) شتاب حرکت آن چقدر است؟

ب) پس از چه مدتی سرعت متحرک از $+۴m/s$ به سرعت $+۱۸km/h$ می‌رسد؟

۲۱. خودرویی پشت چراغ قرمز ایستاده است. با سبز شدن چراغ، خودرو با شتاب $۲m/s^۲$ شروع به حرکت می‌کند. در همین لحظه، کامیونی با سرعت ثابت ۳۶km/h از آن سبقت می‌گیرد.

الف) در چه لحظه و در چه مکانی خودرو به کامیون می‌رسد؟

ب) نمودار مکان ــ زمان را برای خودرو و کامیون در یک دستگاه مختصات رسم کنید.

پ) نمودار سرعت ــ زمان را برای خودرو و کامیون در یک دستگاه مختصات رسم کنید.

۲۲.

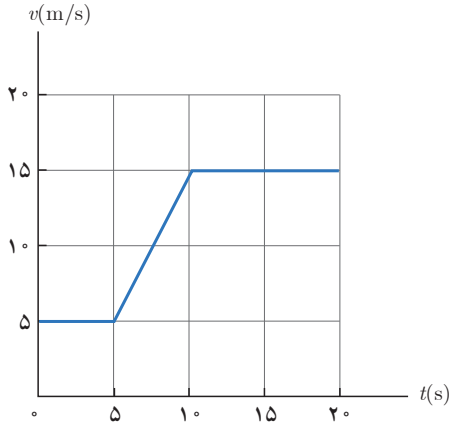

شکل نشان داده شده نمودار سرعت ــ زمان خودرویی را نشان می‌دهد که روی مسیری مستقیم حرکت می‌کند.

الف) شتاب خودرو را در هر یک از لحظه‌های $t=۳s$ ، $t=۸s$ ، $t=۱۱s$ و $t=۱۵s$ به‌دست آورید.

ب) شتاب متوسط در بازهٔ زمانی $t_۱=۰s$ تا $t_۲=۲۰s$ را به‌دست آورید.

پ) در هر یک از بازه‌های زمانی $t_۱=۵s$ تا $t_۲=۱۱s$ و $t_۲=۱۱s$ تا $t_۲=۲۰s$ خودرو چقدر جابه‌جا شده است؟

ت) سرعت متوسط خودرو در بازه‌های $t_۱=۵s$ تا $t_۲=۱۱s$ و $t_۲=۱۱s$ تا $t_۲=۲۰s$ را به‌دست آورید.

۴ــ۱ حرکت سقوط آزاد

۲۳. گلوله‌ای را باید از چه ارتفاعی رها کنیم تا پس از ۴/۰ ثانیه به زمین برسد؟ سرعت گلوله در نیمهٔ راه و همچنین در لحظهٔ برخورد به زمین چقدر است؟ مقاومت هوا را نادیده بگیرید.

۲۴. الف) گلولهٔ A را در شرایط خلأ از ارتفاع h و بدون سرعت اولیه رها می‌کنیم. سه ثانیه بعد گلولهٔ B را از ارتفاع $h/۴$ و بدون سرعت اولیه رها می‌کنیم. نسبت سرعت گلولهٔ A به سرعت گلولهٔ B در لحظهٔ رسیدن به زمین چقدر است؟

ب) اگر دو گلوله همزمان به زمین برسند، مدت زمان سقوط هر گلوله و ارتفاع h را پیدا کنید.

۲۵. سنگی از بام ساختمانی بدون سرعت اولیه و در شرایط خلأ به طرف زمین رها می‌شود.

الف) اگر سنگ در ۲ ثانیهٔ آخر حرکت خود ۶۰ متر را طی کند، ارتفاع ساختمان چند متر است؟

ب) سرعت سنگ درست پیش از برخورد به زمین چقدر است؟